Naam: _____

Meetkunde 007

Kleurpotloden

Potlood

Eiland: Kaartlezen
Doel: Tekenen van een route op een rooster

Opgave 1

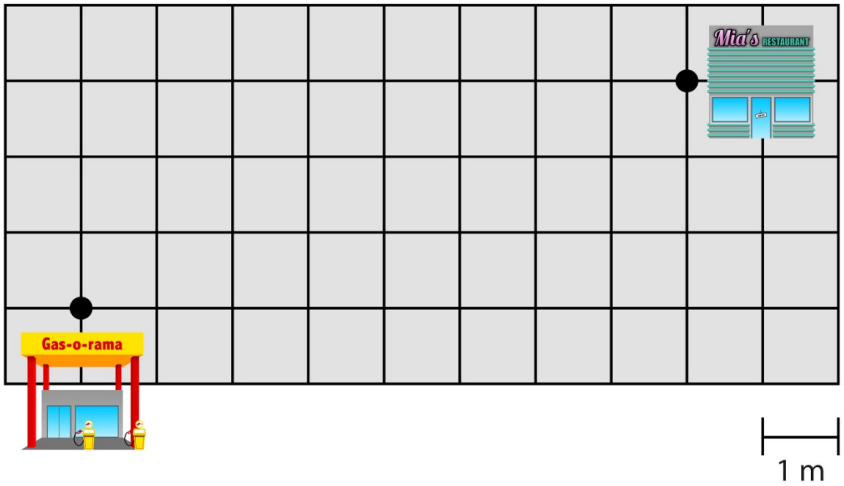

Teken een route van het tankstation naar het restaurant.
Gebruik de lijnen van de hokjes.

Opgave 2

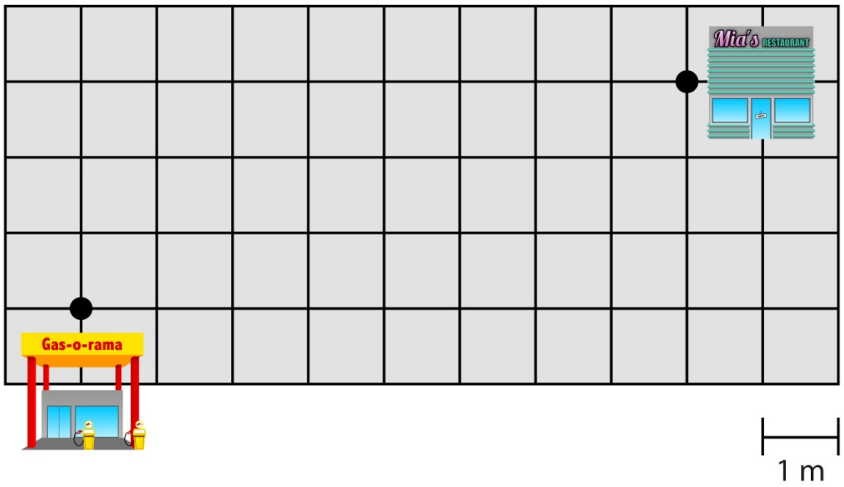

Teken twee verschillende routes die even lang zijn van het tankstation naar het restaurant.
Gebruik de lijnen van de hokjes.

Naam: _____

Opgave 3

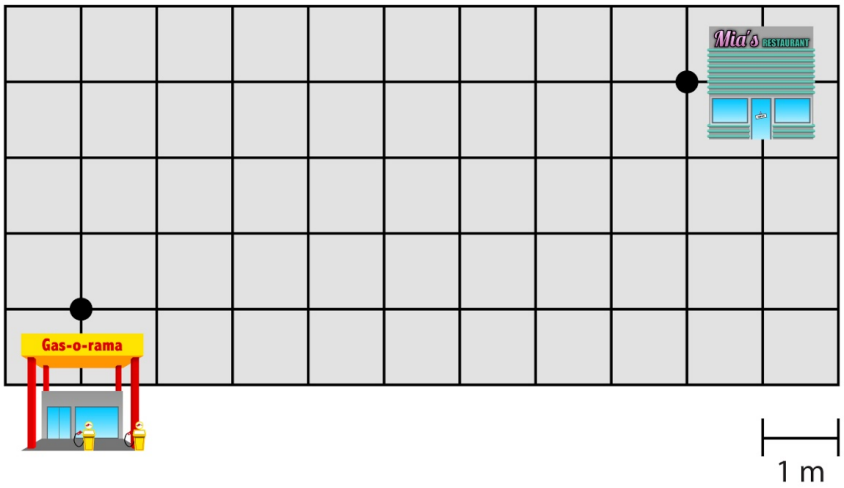

Teken de kortste route van het tankstation naar het restaurant.
Gebruik de lijnen van de hokjes.

Opgave 4

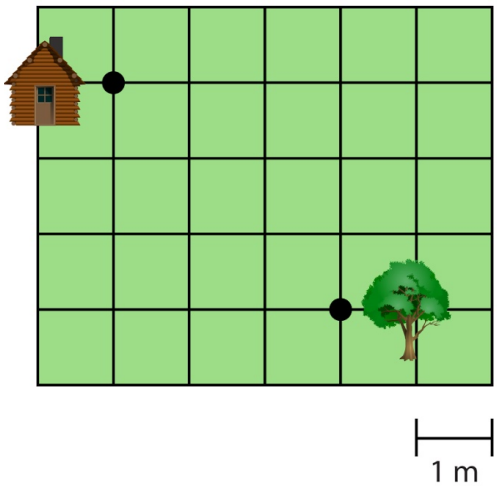

Teken een route van het huis naar de boom.
Gebruik de lijnen van de hokjes.

Opgave 5

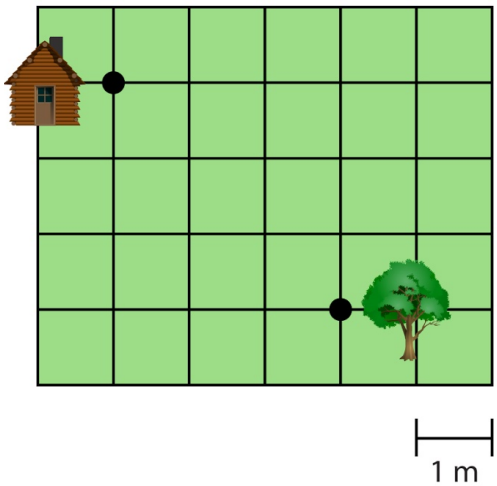

Teken een route van 6 meter van de boom naar het huis.
Gebruik de lijnen van de hokjes.

Naam: _____

Opgave 6

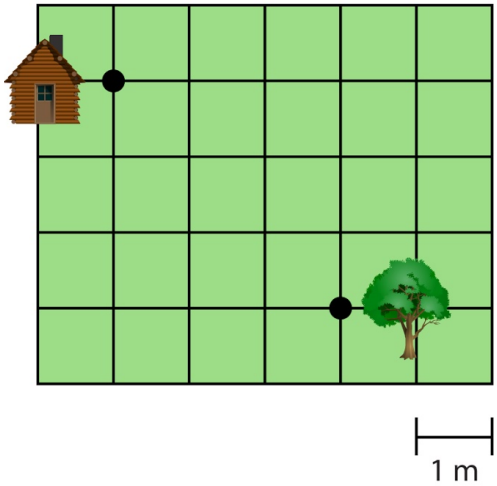

Teken de kortste route van het huis naar de boom.

Gebruik de lijnen van de hokjes.

Opgave 7

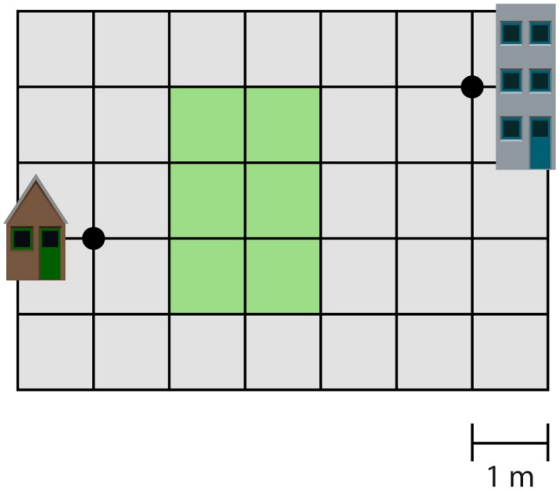

Teken twee verschillende routes die even lang zijn van het huis naar de flat.

Gebruik de lijnen van de hokjes.

Opgave 8

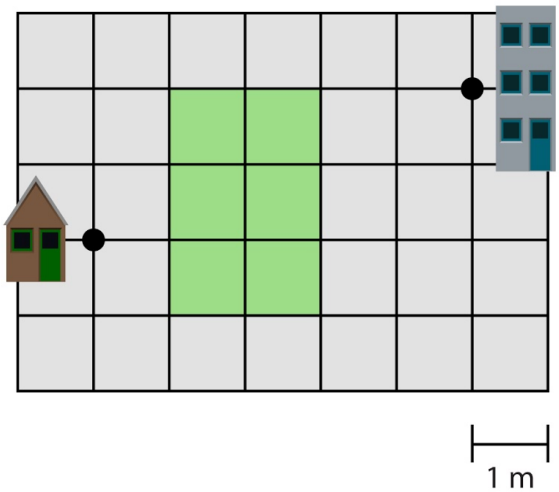

Teken een route van 7 meter van de flat naar het huis.

Gebruik de lijnen van de hokjes.

Opgave 9

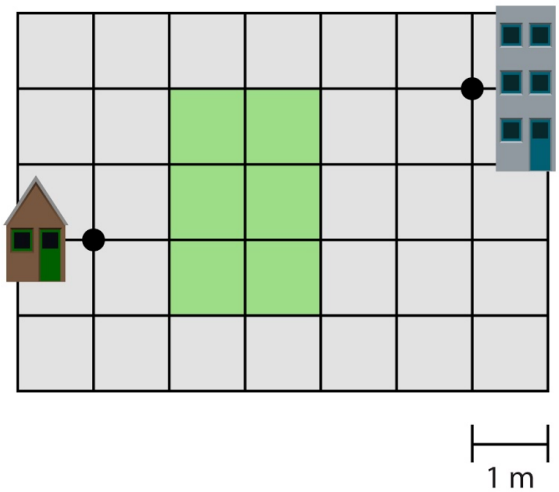

Teken de kortste route van het huis naar de flat.

Gebruik de lijnen van de hokjes.

Naam: _____

Opgave 10

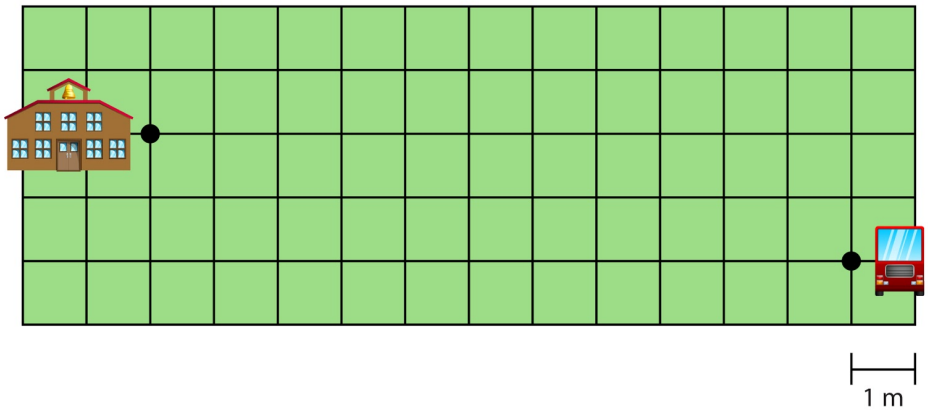

Teken een route van de school naar de bus.

Gebruik de lijnen van de hokjes.

Opgave 11

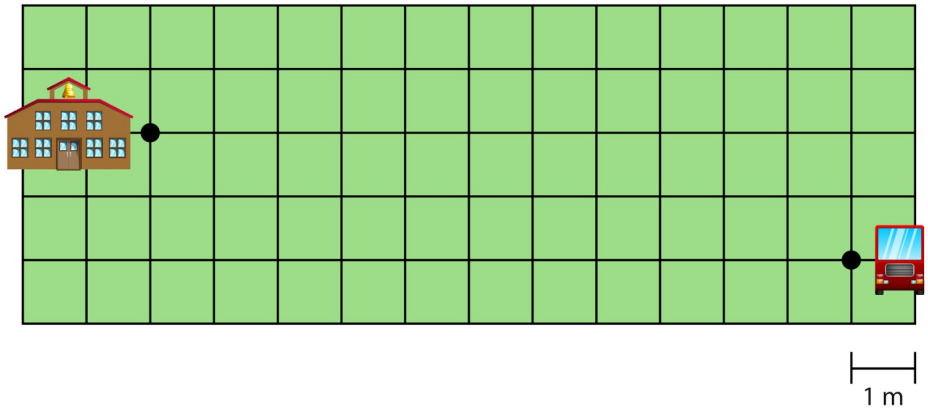

Teken twee verschillende routes die even lang zijn van de bus naar school.

Gebruik de lijnen van de hokjes.

Opgave 12

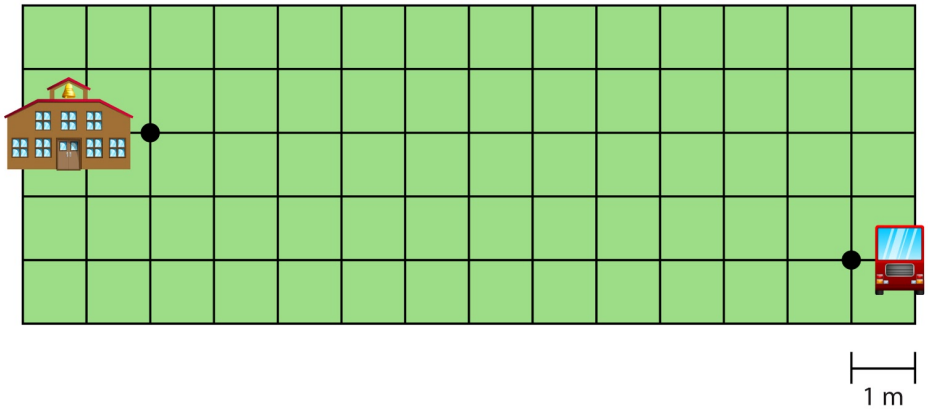

Teken de kortste route van de bus naar de school.

Gebruik de lijnen van de hokjes.

Naam: _____

Opgave 13

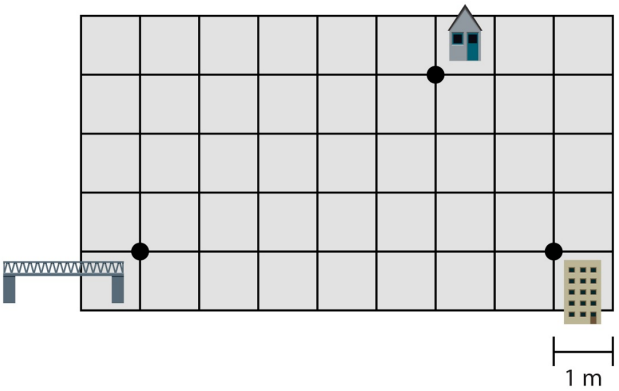

Teken een route van de brug naar de flat via het huis.
Gebruik de lijnen van de hokjes.

Opgave 14

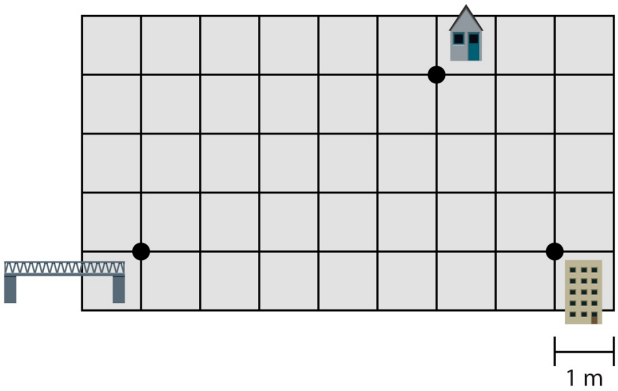

Teken de kortste route van de flat naar het huis via de brug.
Gebruik de lijnen van de hokjes.

Opgave 15

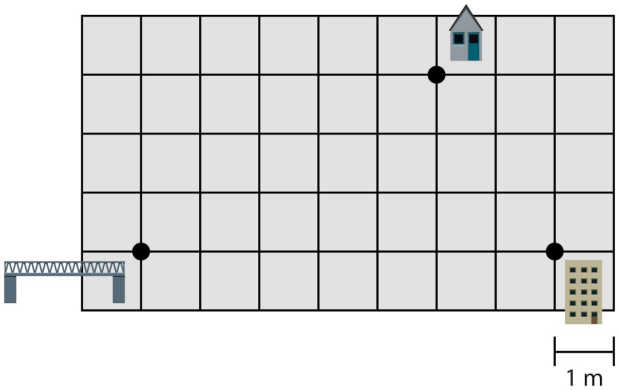

Teken één route van de brug naar het huis en één route van de brug naar de flat.
Gebruik de lijnen van de hokjes.

Opgave 16

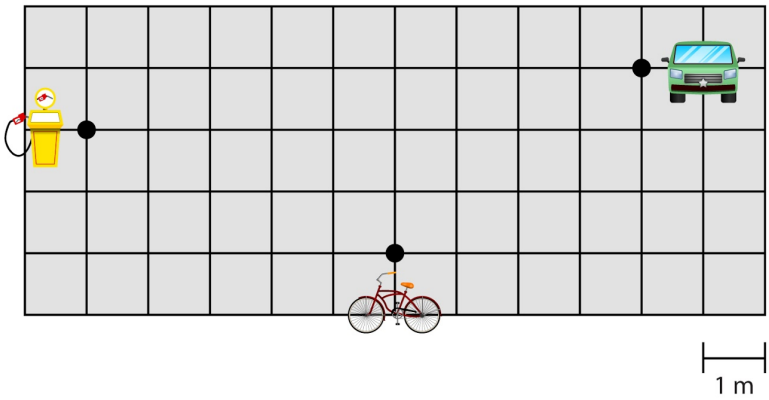

Teken een route van de auto naar de fiets via de pomp.
Gebruik de lijnen van de hokjes

.

Opgave 17

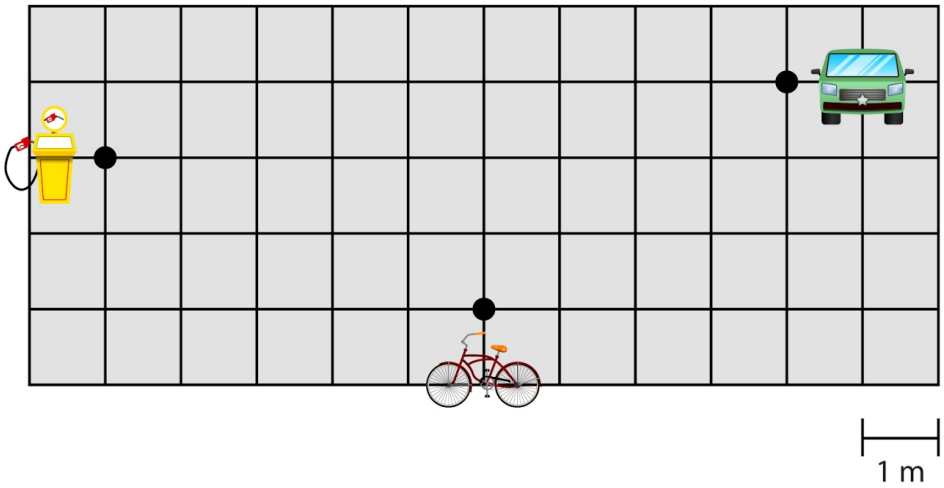

Teken een route van 14 meter van de pomp naar de auto via de fiets.
Gebruik de lijnen van de hokjes.

Opgave 18

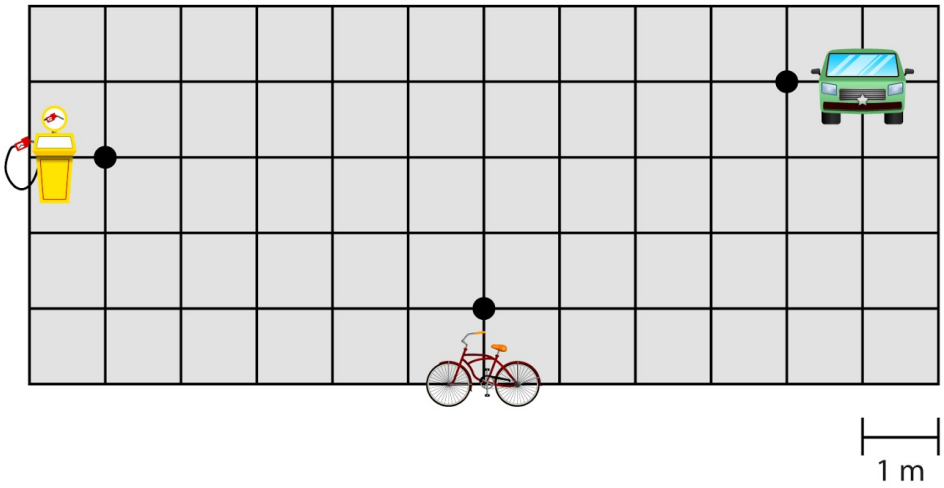

Teken de kortste route van de fiets naar de pomp via de auto.
Gebruik de lijnen van de hokjes.

Naam: _____

Opgave 19

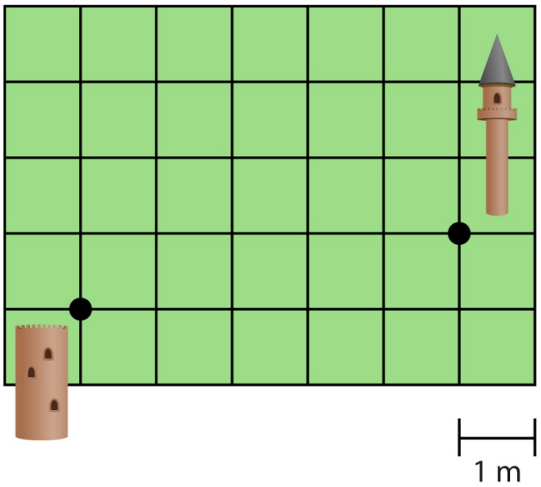

Teken twee verschillende routes die even lang zijn van de ene naar de andere toren.
Gebruik de lijnen van de hokjes.

Opgave 20

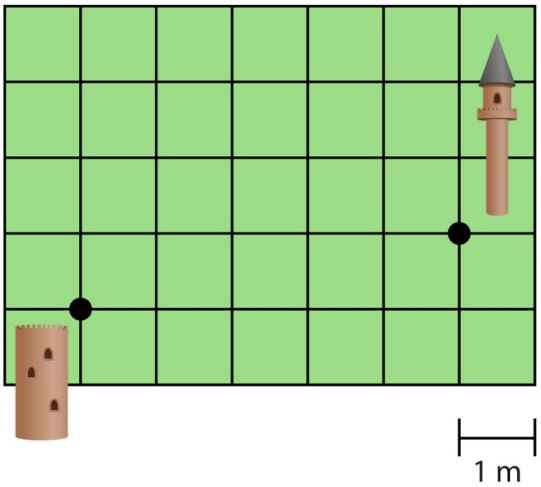

Teken een route van 10 meter van de ene naar de andere toren.
Gebruik de lijnen van de hokjes.

Opgave 21

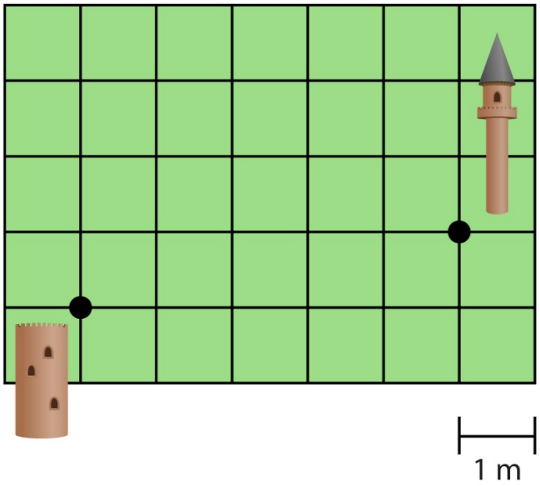

Teken de kortste route van de ene naar de andere toren.
Gebruik de lijnen van de hokjes.

Opgave 22

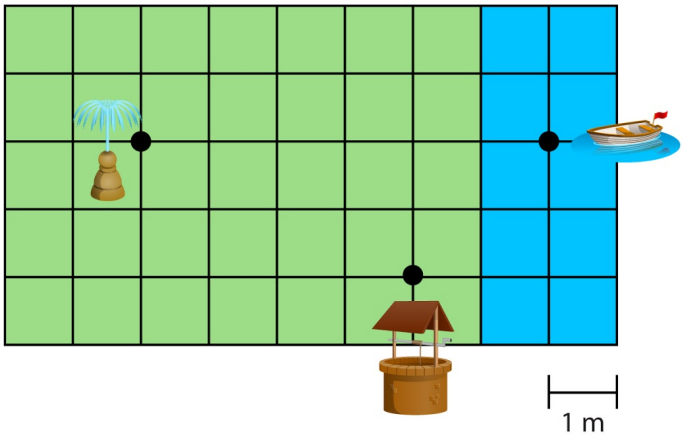

Teken een route van de fontein naar de boot via de waterput.
Gebruik de lijnen van de hokjes.

Naam: _____

Opgave 23

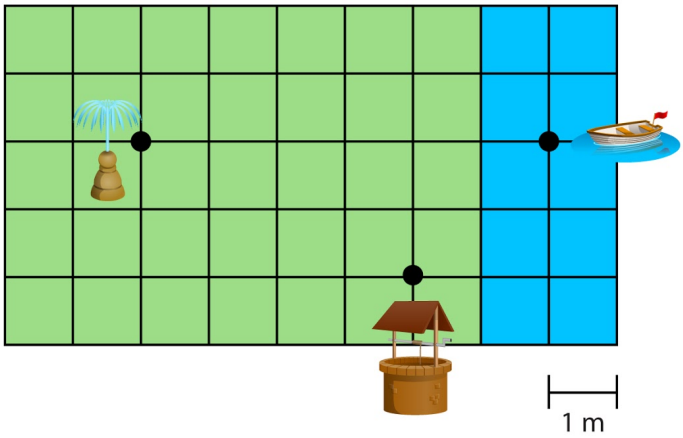

Teken twee verschillende routes die even lang zijn van de boot naar de waterput via de fontein.
Gebruik de lijnen van de hokjes.

Opgave 24

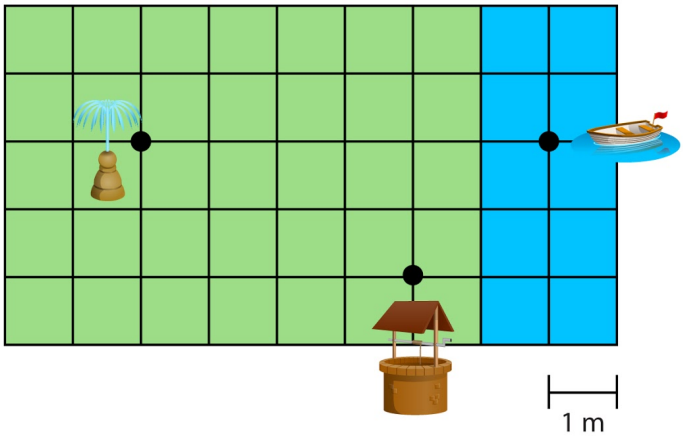

Teken een route van 10 meter van de boot naar de fontein via de waterput.
Gebruik de lijnen van de hokjes.

Opgave 25

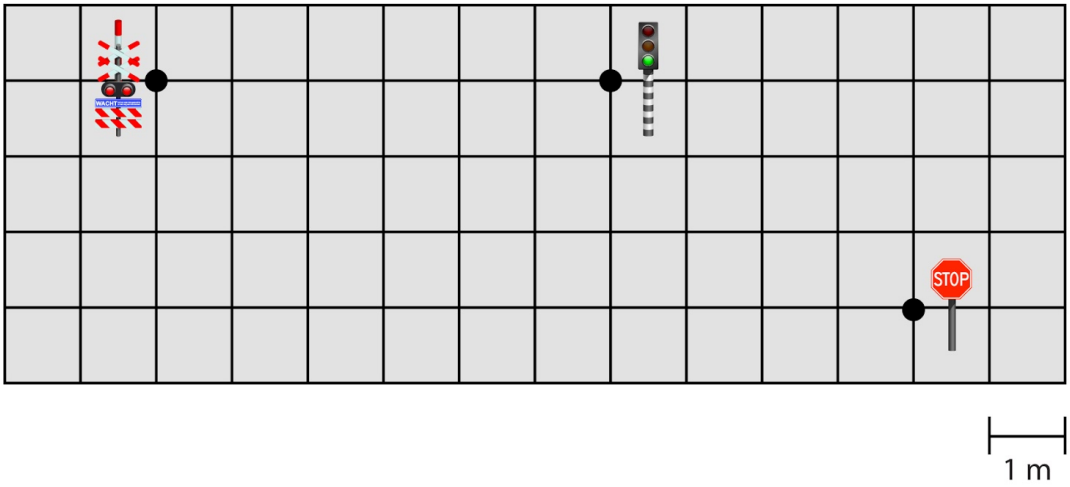

Teken een route van de spoorwegovergang naar het stopbord via het stoplicht.
Gebruik de lijnen van de hokjes.

Naam: _____

Opgave 26

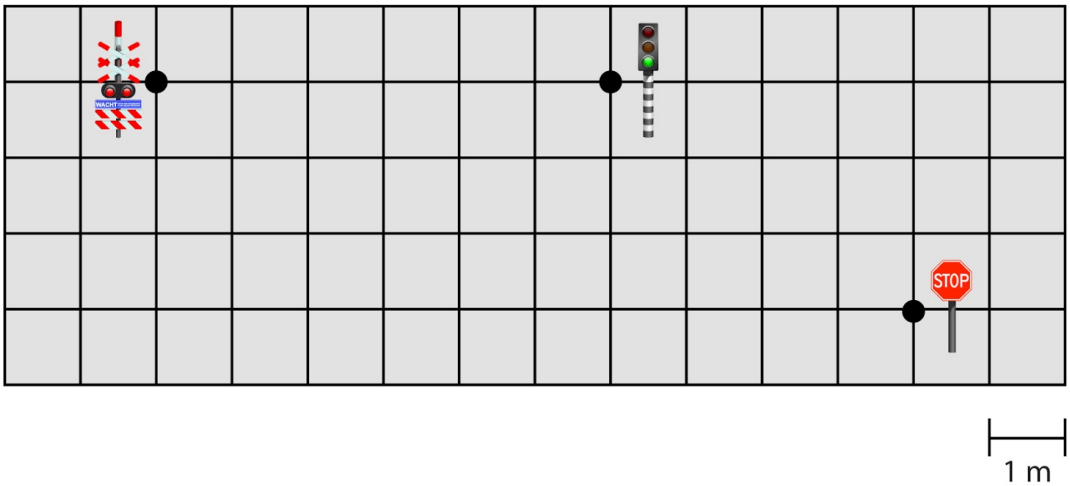

Teken 2 verschillende routes die even lang zijn van het stoplicht naar het stopbord via de spoorwegovergang.
Gebruik de lijnen van de hokjes.

Opgave 27

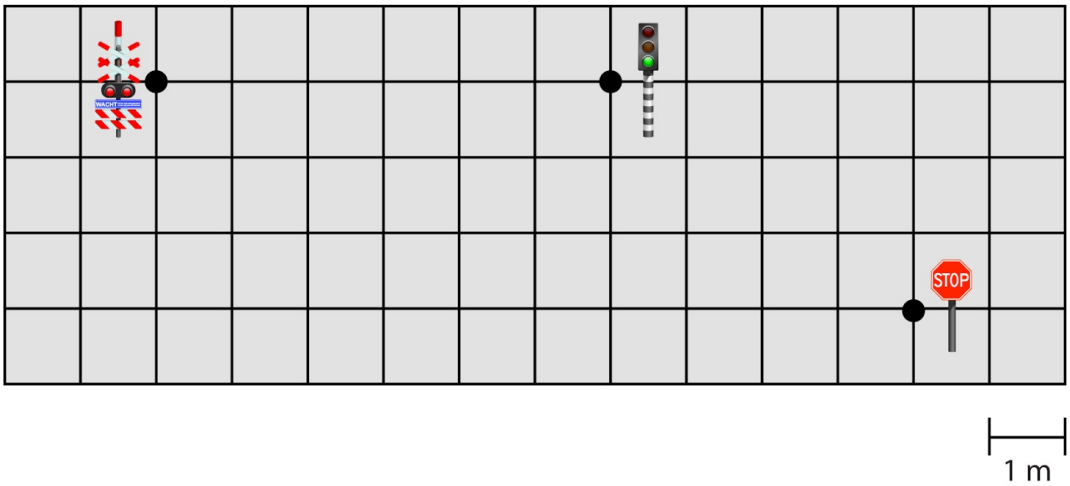

Teken de kortste van het stopbord naar de spoorwegovergang via het stoplicht.
Gebruik de lijnen van de hokjes.

Naam: _____

Opgave 28

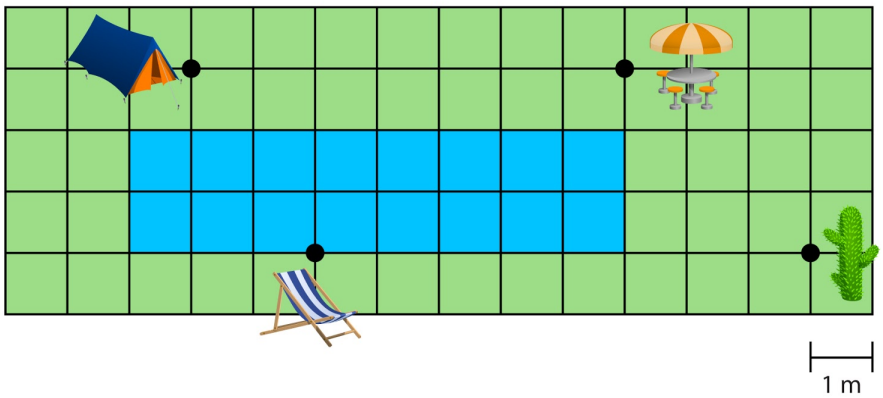

Teken een route van de tent naar de eethoek via de strandstoel en de cactus.
Gebruik de lijnen van de hokjes.

Opgave 29

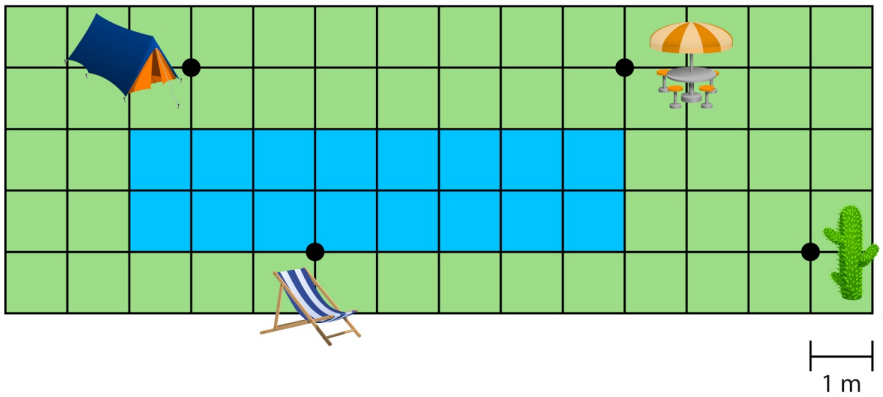

Teken 2 routes. Teken een route van de tent naar de cactus en een route van de eetplek naar de strandstoel.
Gebruik de lijnen van de hokjes.

Opgave 30

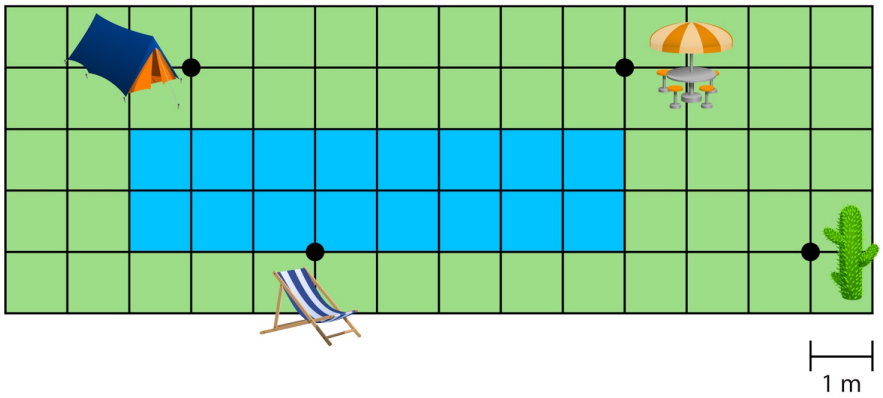

Teken de kortste route van de cactus naar de tent via de eetplek en de strandstoel.
Gebruik de lijnen van de hokjes.