Naam: _____

Getalbegrip 002

Potlood

Eiland: Tellen van hoeveelheden
Doel: Tellen van ongestructureerde hoeveelheden t/m 100

Opgave 1

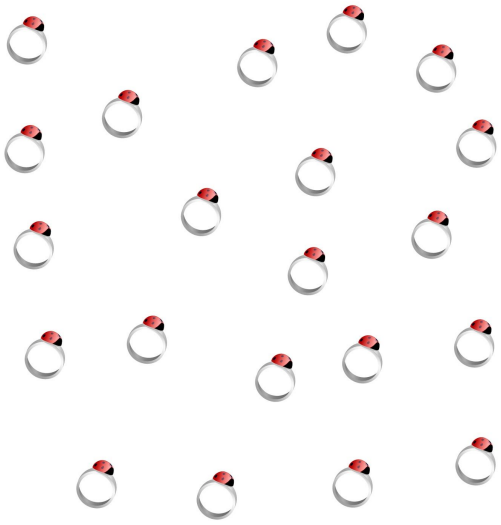

Hoeveel ringen tel je?

Vul het antwoord in op je scherm.

Opgave 2

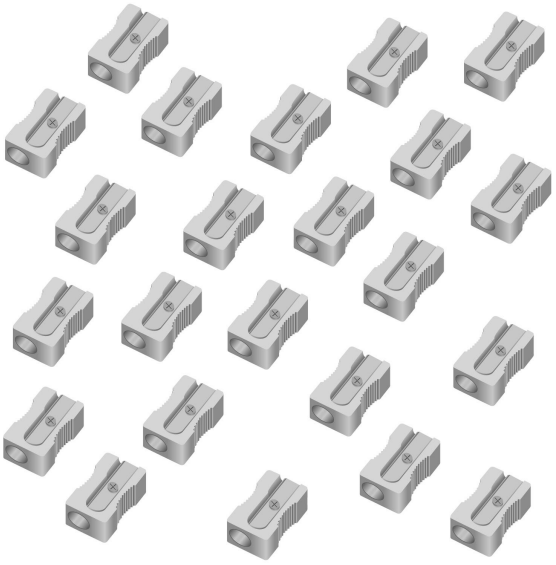

Hoeveel puntenslijpers tel je?

Vul het antwoord in op je scherm.

Opgave 3

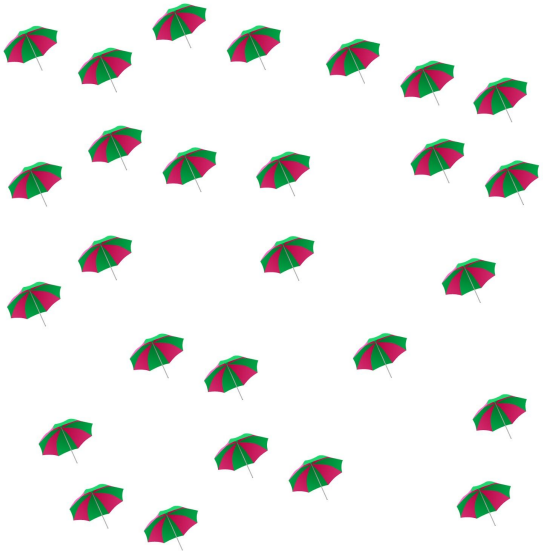

Hoeveel paraplu's tel je?

Vul het antwoord in op je scherm.

Opgave 4

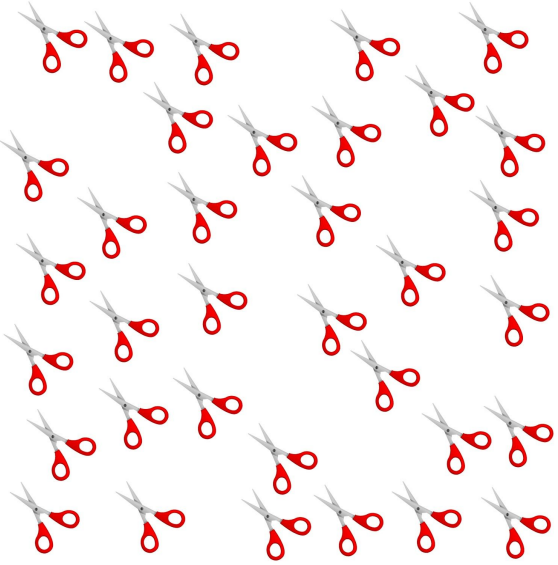

Hoeveel scharen tel je?

Vul het antwoord in op je scherm.

Naam: _____

Opgave 5

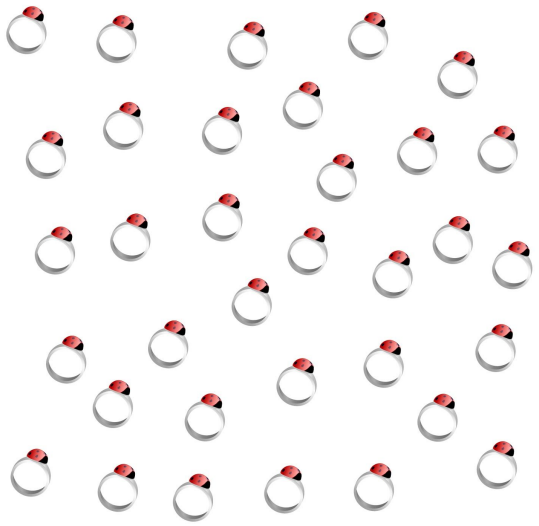

Hoeveel ringen tel je?

Vul het antwoord in op je scherm.

Opgave 6

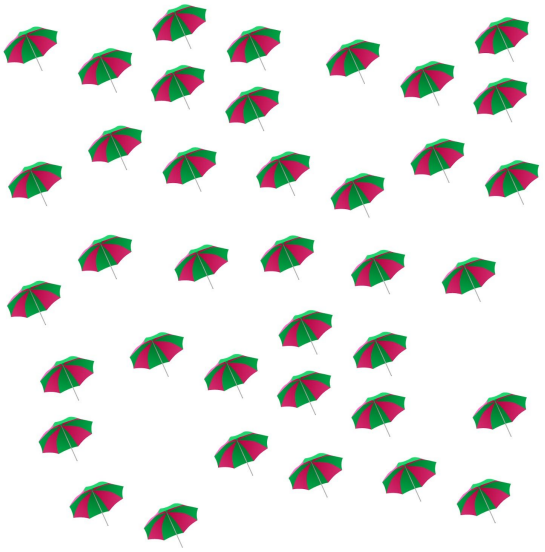

Hoeveel paraplu's tel je?

Vul het antwoord in op je scherm.

Opgave 7

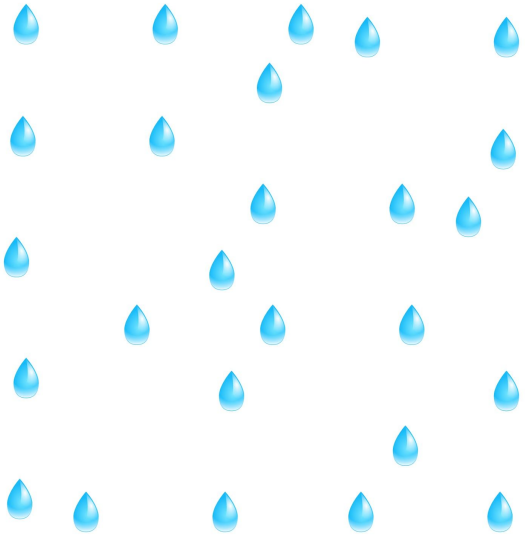

Hoeveel druppels tel je?

Vul het antwoord in op je scherm.

Opgave 8

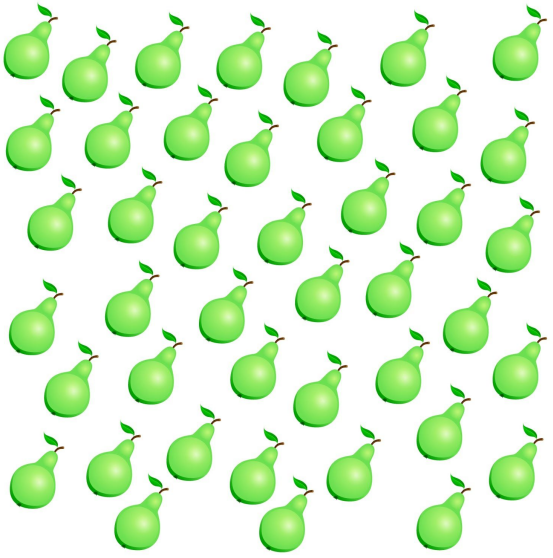

Hoeveel peren tel je?

Vul het antwoord in op je scherm.

Naam: _____

Opgave 9

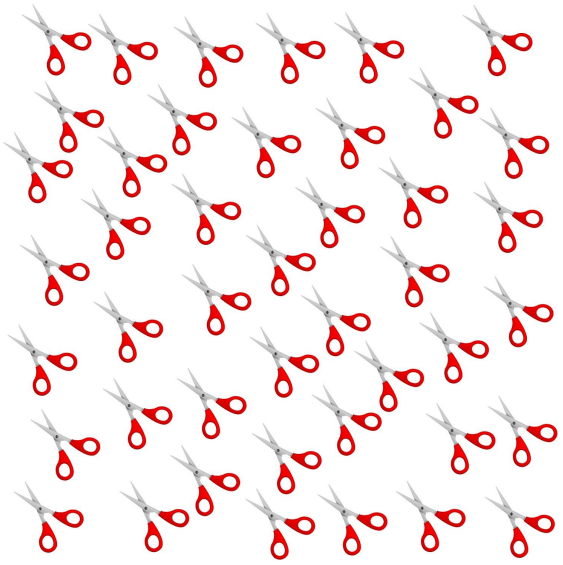

Hoeveel scharen tel je?
Vul het antwoord in op je scherm.

Opgave 10

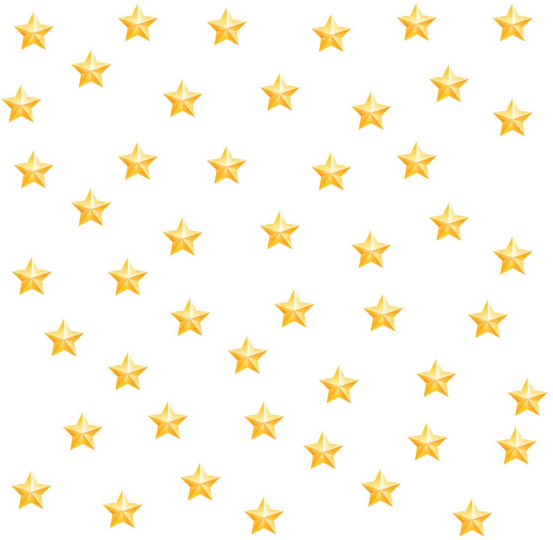

Hoeveel sterren tel je?
Vul het antwoord in op je scherm.

Opgave 11

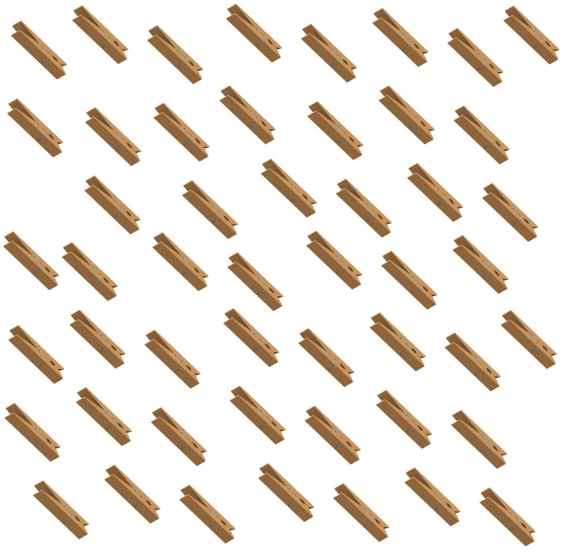

Hoeveel wasknijpers tel je?
Vul het antwoord in op je scherm.

Opgave 12

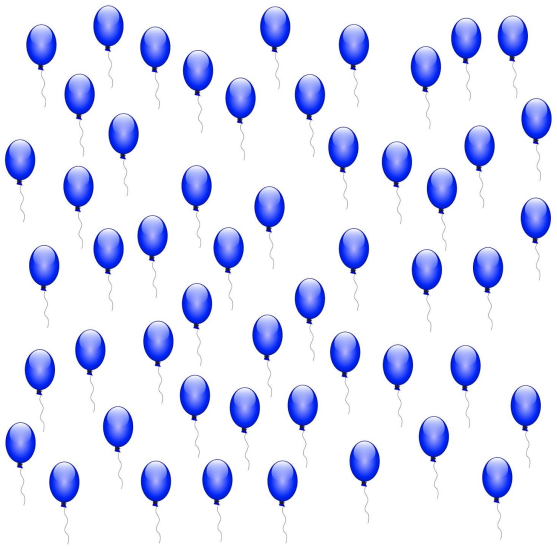

Hoeveel ballonnen tel je?
Vul het antwoord in op je scherm.

Naam: _____

Opgave 13

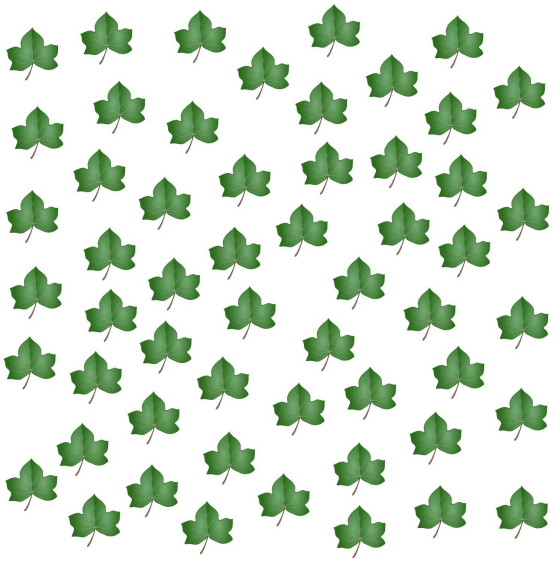

Hoeveel bladeren tel je?

Vul het antwoord in op je scherm.

Opgave 14

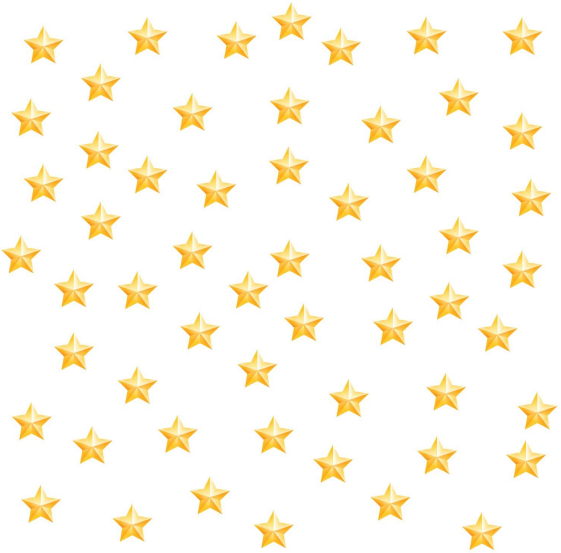

Hoeveel sterren tel je?

Vul het antwoord in op je scherm.

Opgave 15

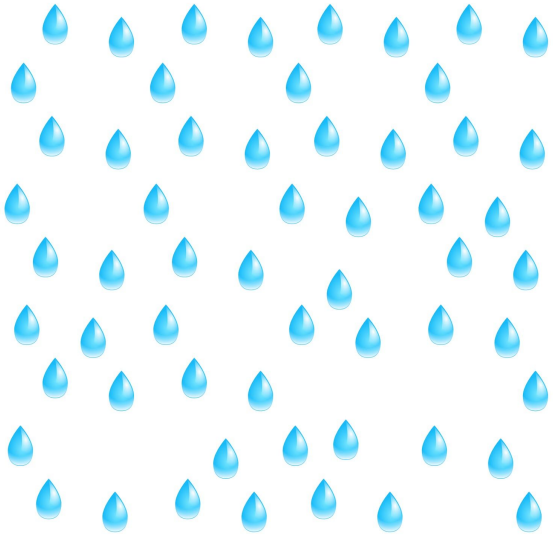

Hoeveel druppels tel je?

Vul het antwoord in op je scherm.

Opgave 16

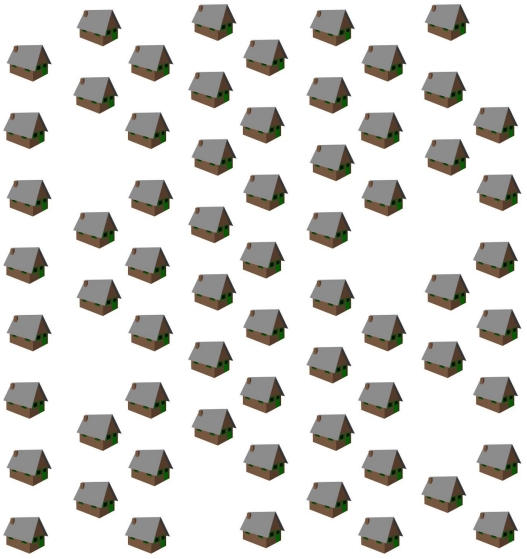

Hoeveel huizen tel je?

Vul het antwoord in op je scherm.

Naam: _____

Opgave 17

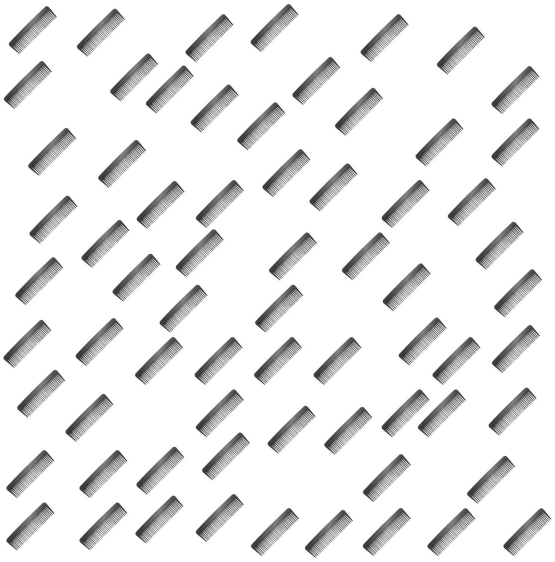

Hoeveel kammen tel je?

Vul het antwoord in op je scherm.

Opgave 18

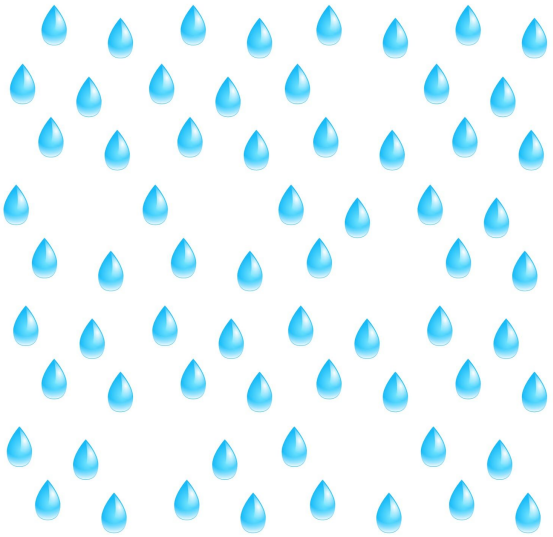

Hoeveel druppels tel je?

Vul het antwoord in op je scherm.

Opgave 19

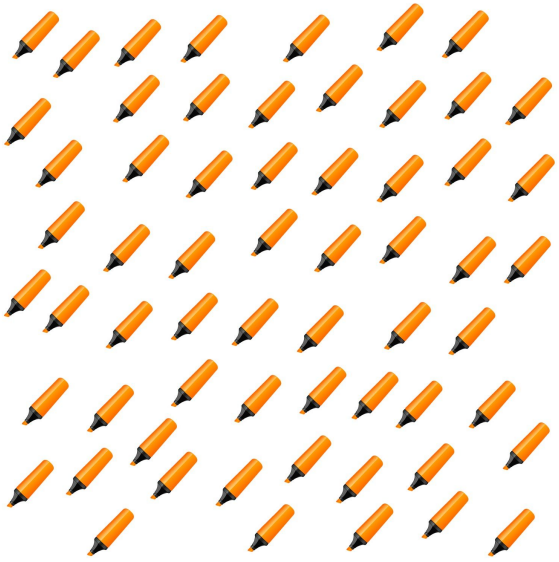

Hoeveel stiften tel je?

Vul het antwoord in op je scherm.

Opgave 20

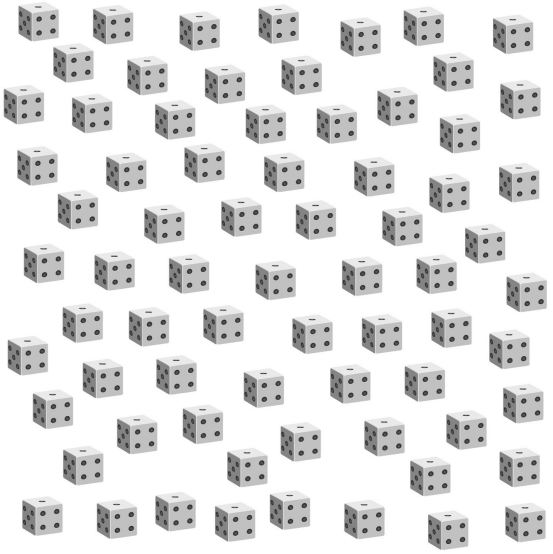

Hoeveel dobbelstenen tel je?

Vul het antwoord in op je scherm.

Naam: _____

Opgave 21

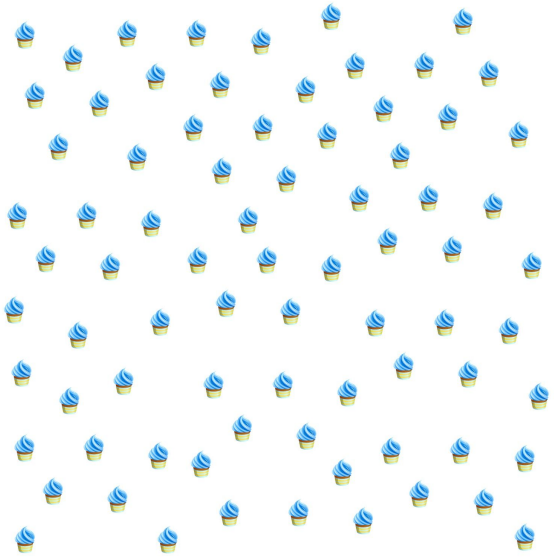

Hoeveel ijsjes tel je?

Vul het antwoord in op je scherm.

Opgave 22

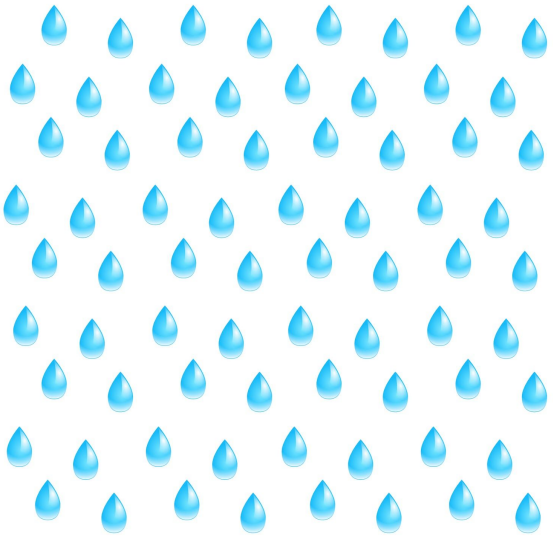

Hoeveel druppels tel je?

Vul het antwoord in op je scherm.

Opgave 23

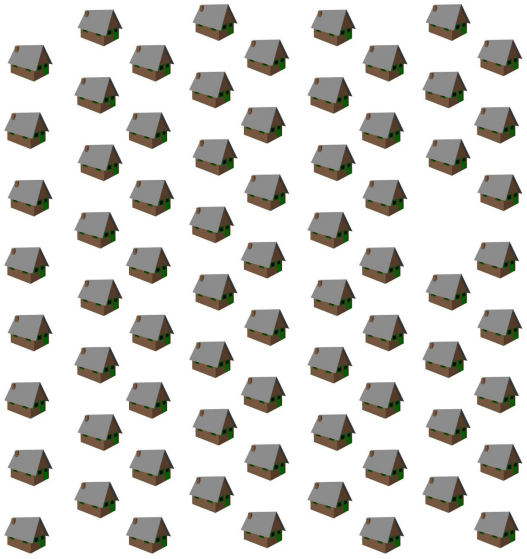

Hoeveel huizen tel je?

Vul het antwoord in op je scherm.

Opgave 24

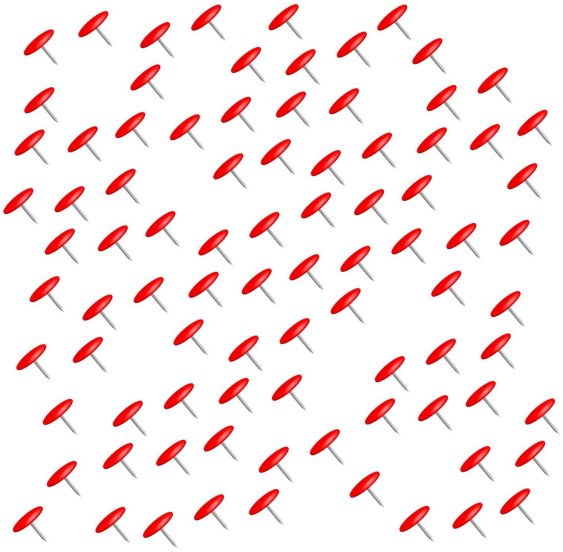

Hoeveel punaises tel je?

Vul het antwoord in op je scherm.

Naam: _____

Opgave 25

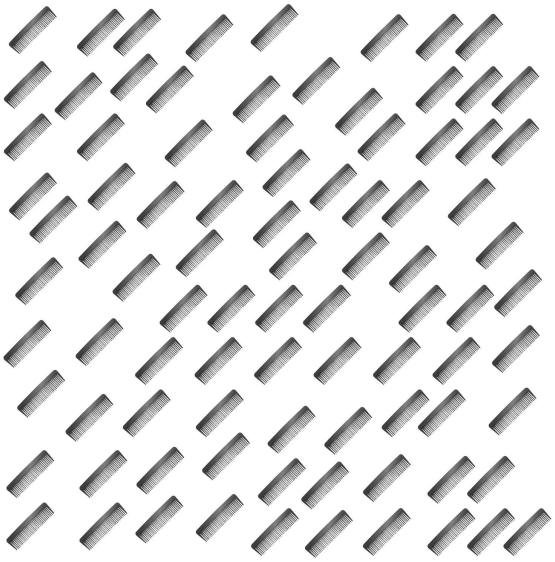

Hoeveel kammen tel je?

Vul het antwoord in op je scherm.

Opgave 26

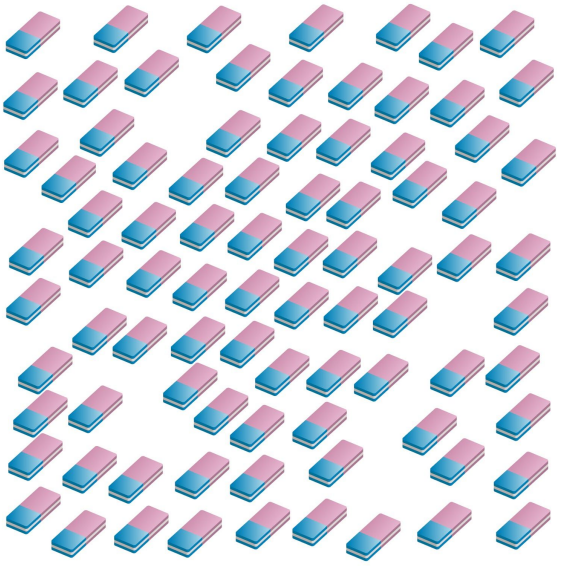

Hoeveel gummen tel je?

Vul het antwoord in op je scherm.

Opgave 27

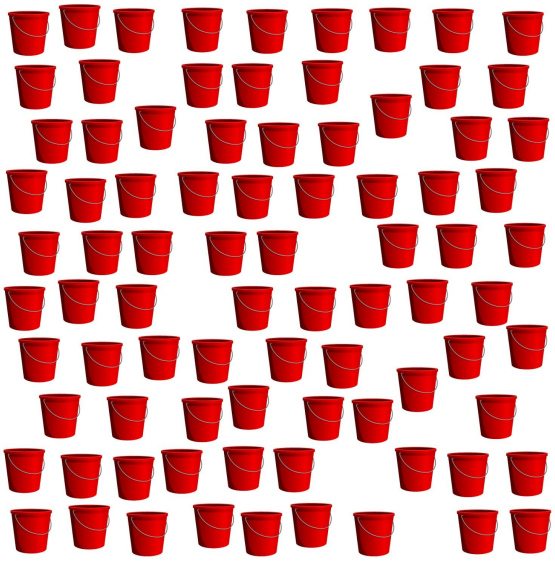

Hoeveel emmers tel je?

Vul het antwoord in op je scherm.

Opgave 28

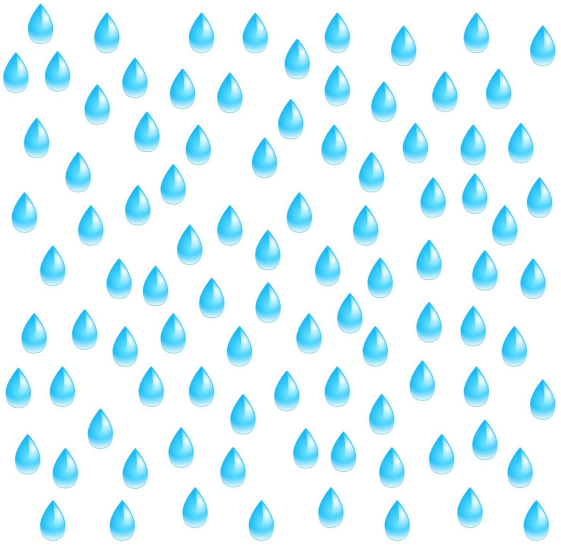

Hoeveel druppels tel je?

Vul het antwoord in op je scherm.

Naam: _____

Opgave 29

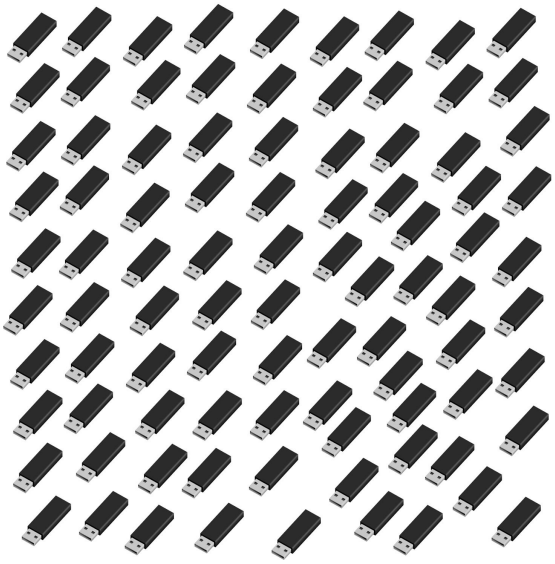

Hoeveel usb-sticks tel je?

Vul het antwoord in op je scherm.

Opgave 30

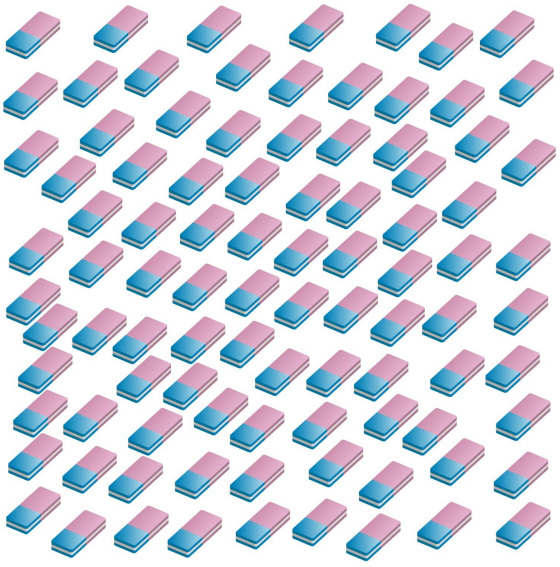

Hoeveel gummen tel je?

Vul het antwoord in op je scherm.