Naam: _____

Getalbegrip 017

Potlood

Eiland: Tellen van hoeveelheden
Doel: Maken van groepjes met hoeveelheden t/m 20

Opgave 1

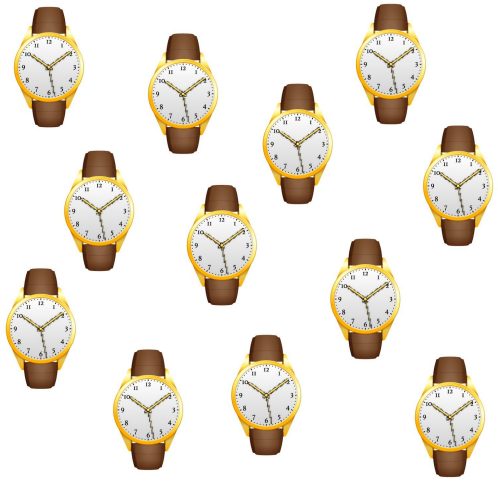

Maak groepjes van 2.

Opgave 2

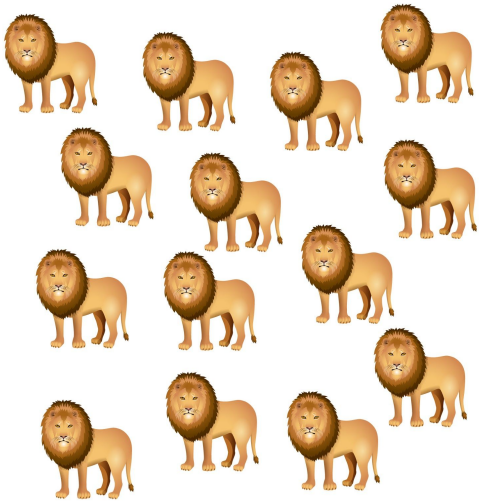

Maak groepjes van 2.

Opgave 3

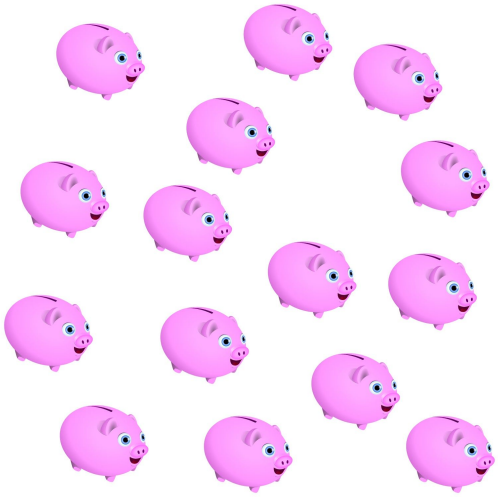

Maak groepjes van 3.

Opgave 4

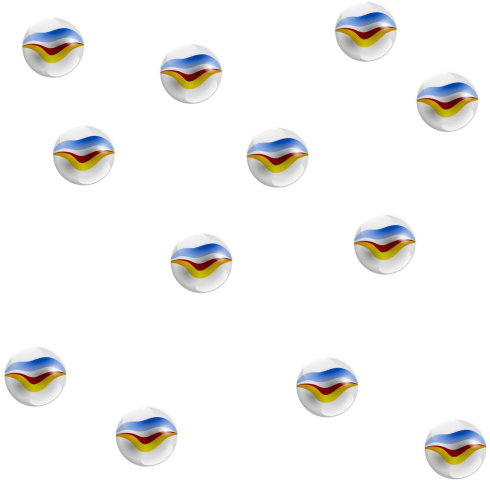

Maak groepjes van 3.

Naam: _____

Opgave 5

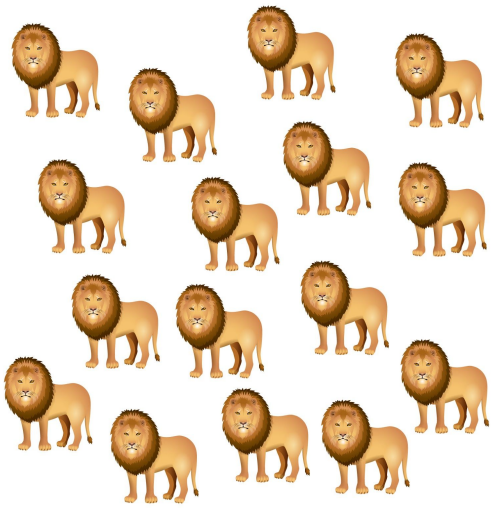

Maak groepjes van 4.

Opgave 6

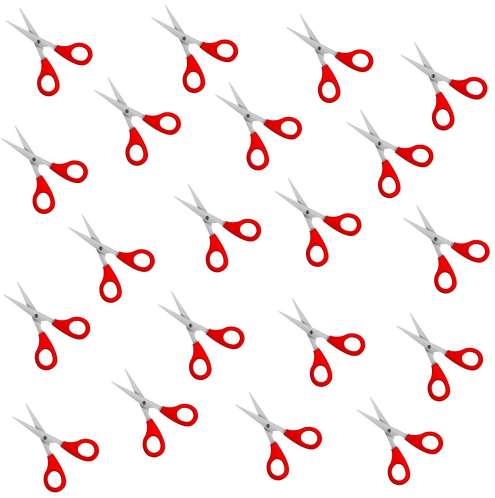

Maak groepjes van 4.

Opgave 7

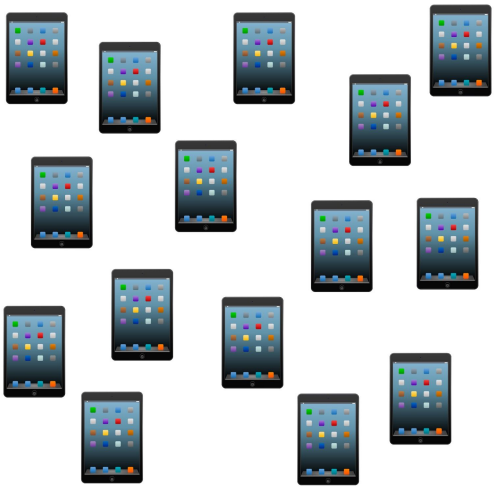

Maak groepjes van 5.

Opgave 8

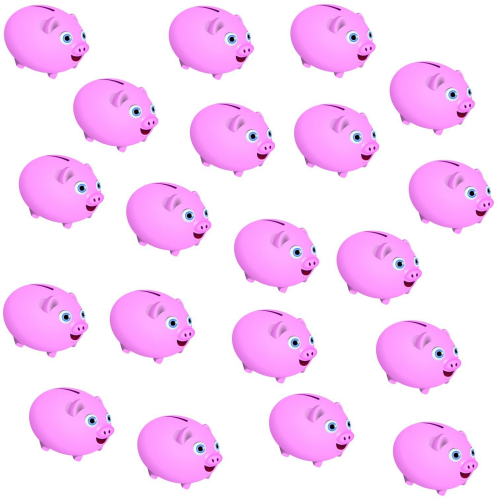

Maak groepjes van 5.

Naam: _____

Opgave 9

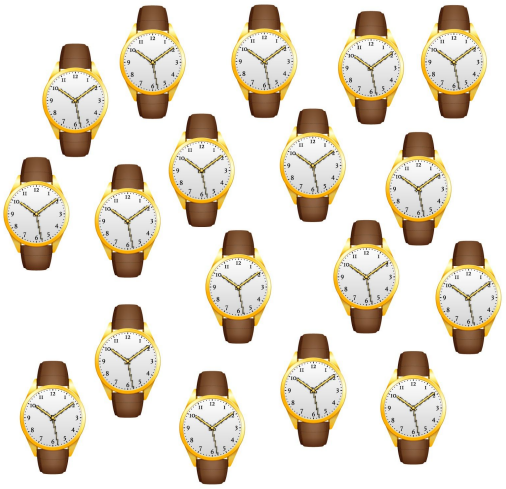

Maak groepjes van 6.

Opgave 10

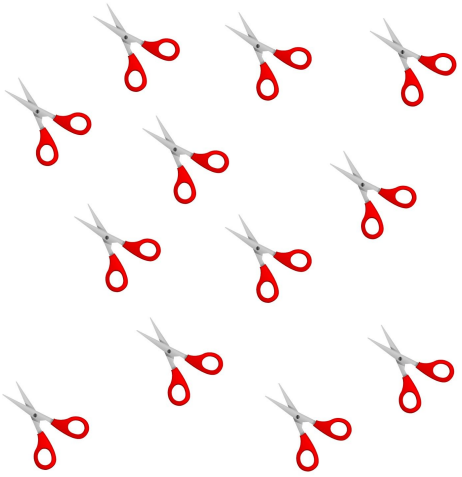

Maak groepjes van 6.

Opgave 11

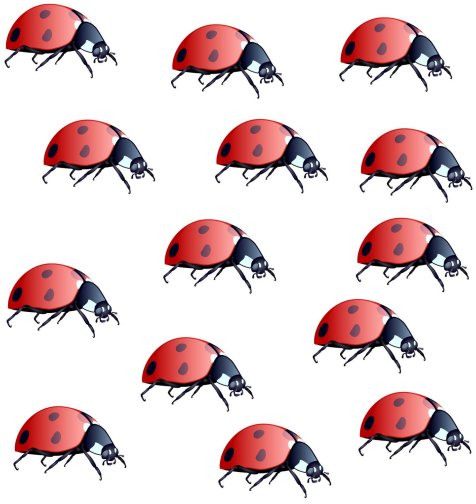

Maak groepjes van 7.

Opgave 12

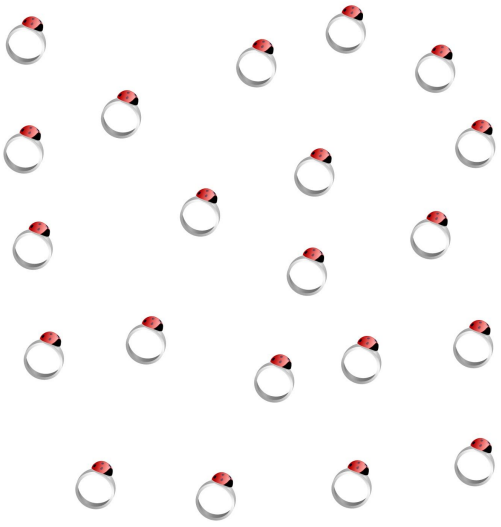

Maak groepjes van 7.

Naam: _____

Opgave 13

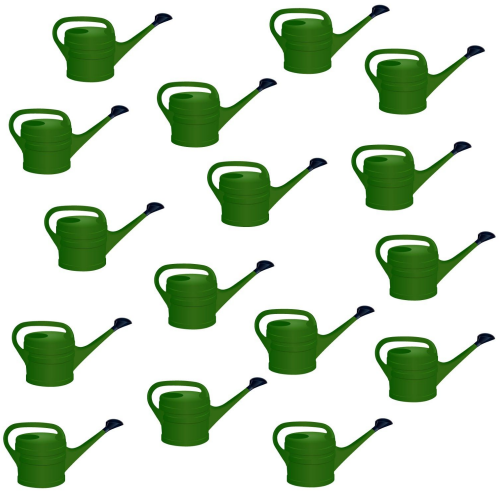

Maak groepjes van 8.

Opgave 14

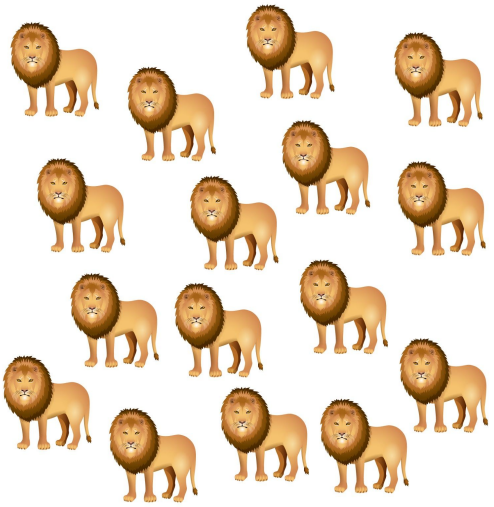

Maak groepjes van 8.

Opgave 15

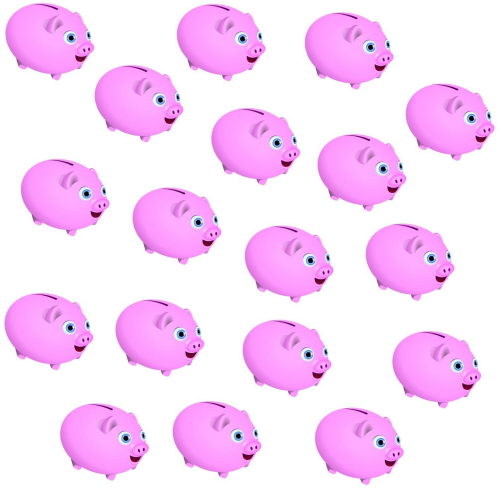

Maak groepjes van 9.

Opgave 16

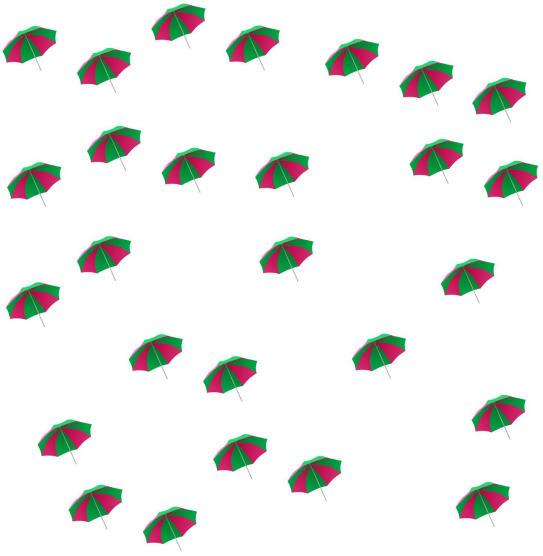

Maak groepjes van 9.

Naam: _____

Opgave 17

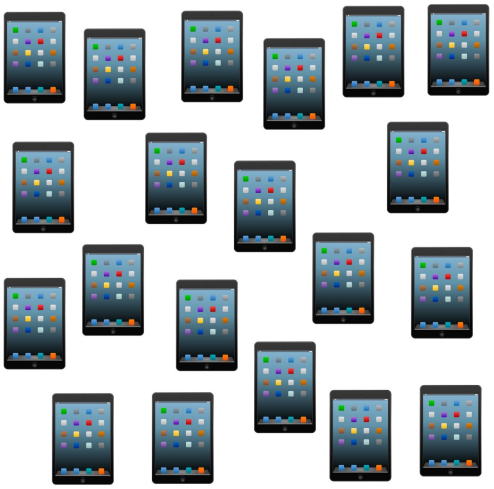

Maak groepjes van 10.

Opgave 18

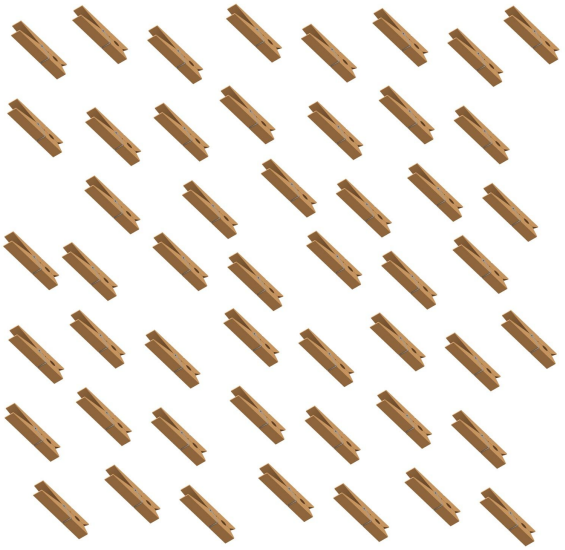

Maak groepjes van 10.

Opgave 19

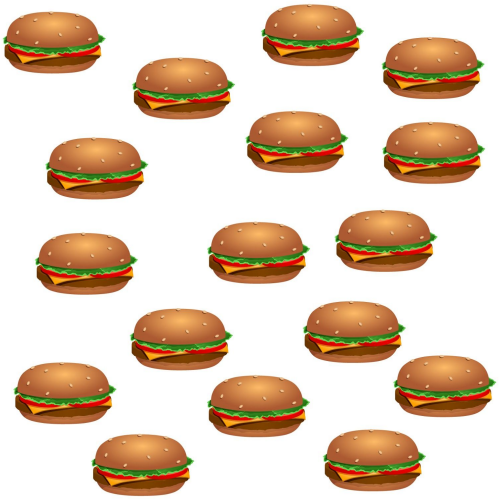

Maak groepjes van 2.

Opgave 20

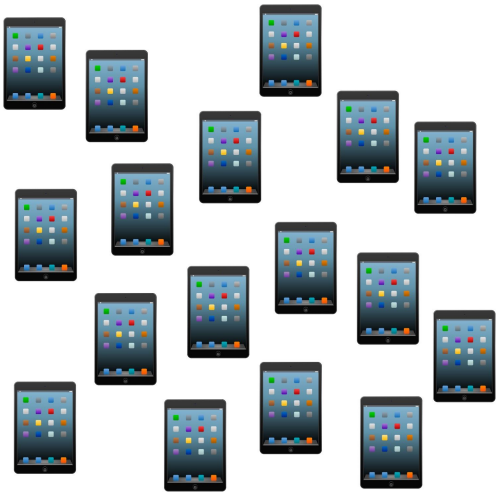

Maak groepjes van 3.

Naam: _____

Opgave 21

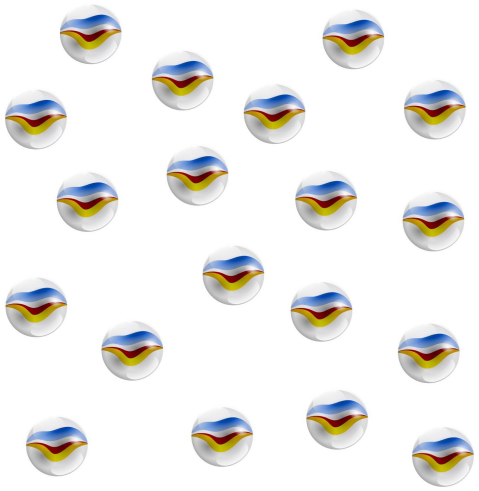

Maak groepjes van 4.

Opgave 22

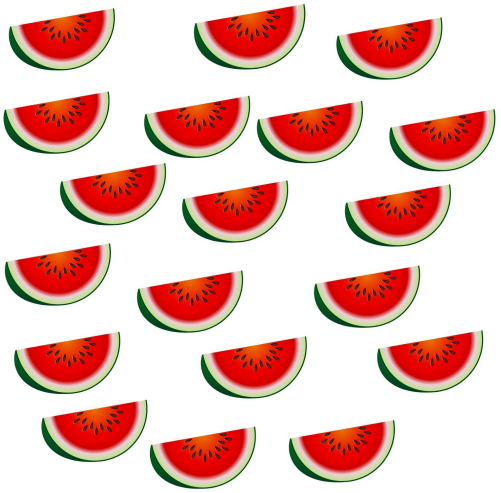

Maak groepjes van 5.

Opgave 23

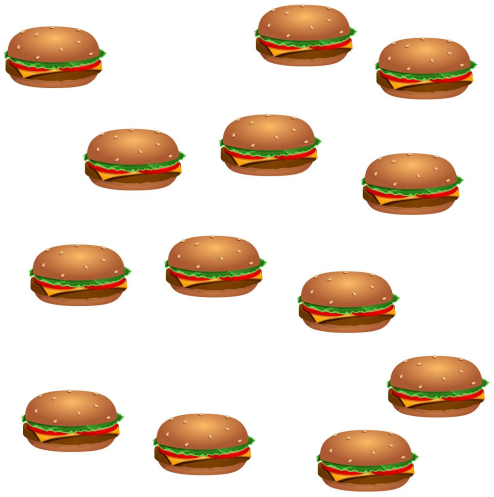

Maak groepjes van 6.

Opgave 24

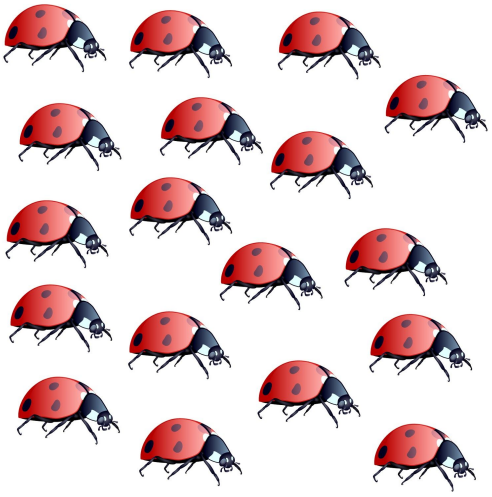

Maak groepjes van 7.

Naam: _____

Opgave 25

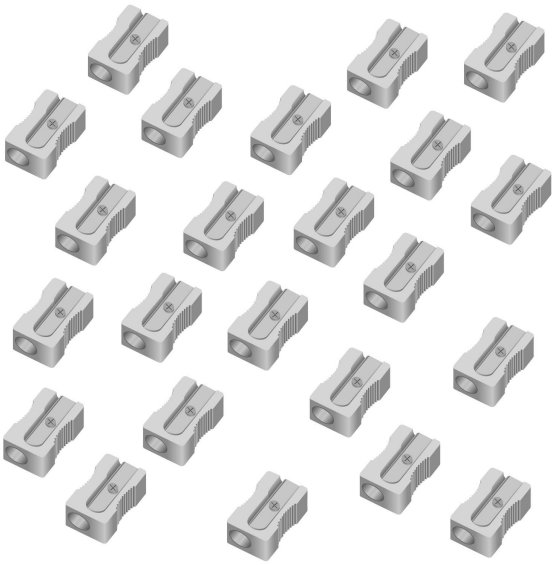

Maak groepjes van 8.

Opgave 26

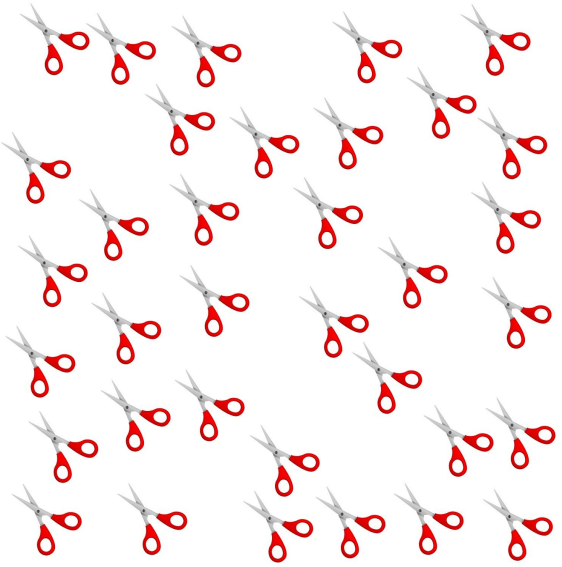

Maak groepjes van 9.

Opgave 27

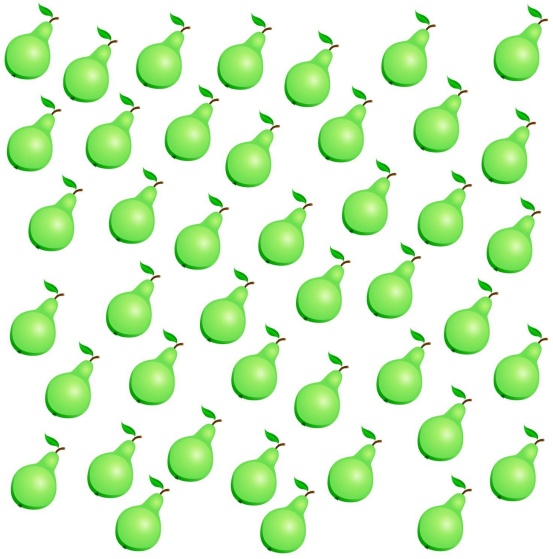

Maak groepjes van 10.

Opgave 28

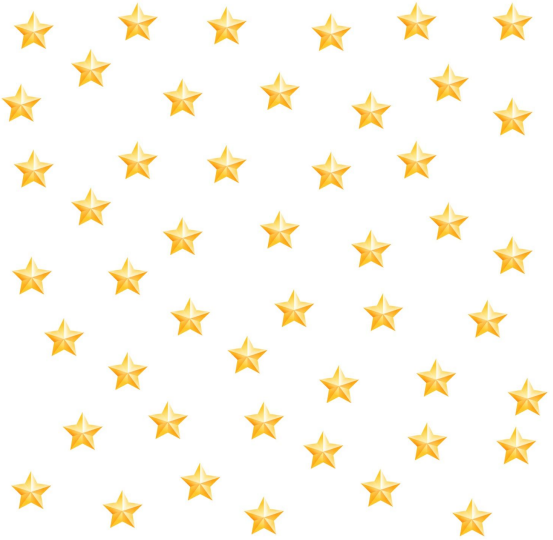

Maak zelf gelijke groepjes.

Naam: _____

Opgave 29

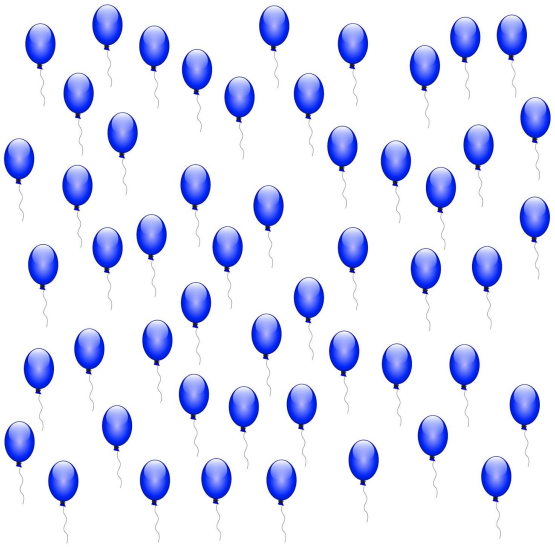

Maak zelf gelijke groepjes.

Opgave 30

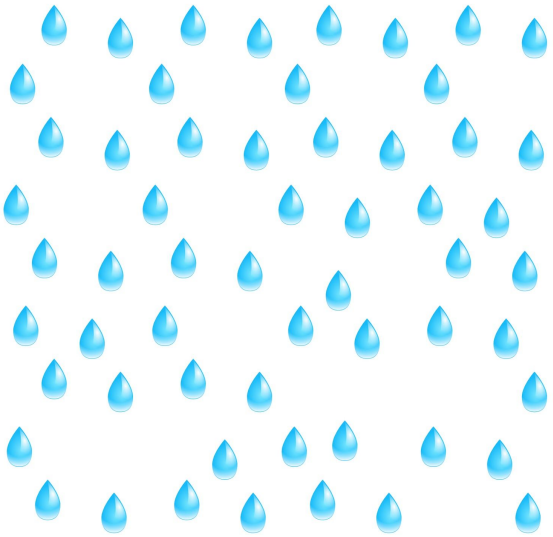

Maak zelf gelijke groepjes.

Opgave 31

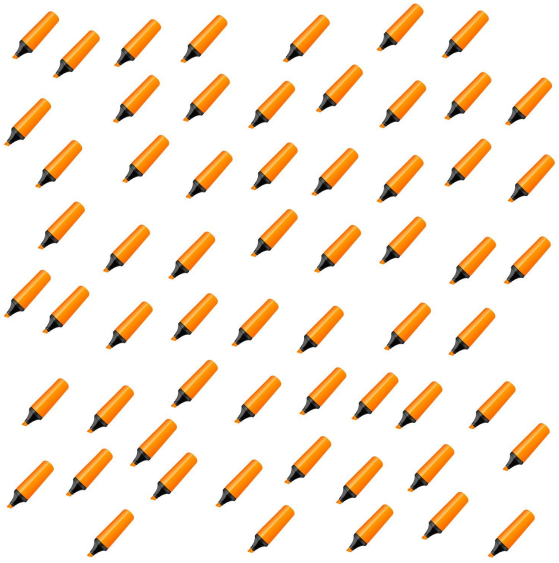

Maak zelf gelijke groepjes.

Opgave 32

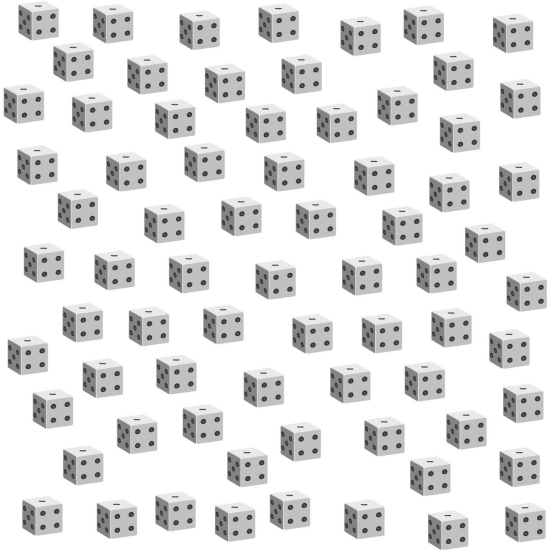

Maak zelf gelijke groepjes.