Naam: _____

Procenten, Breuken & Verhoudingen 001

Eiland: Kennismaken met breuken
Doel: Verdelen van een figuur in gelijke delen

Liniaal
Potlood

Opgave 1

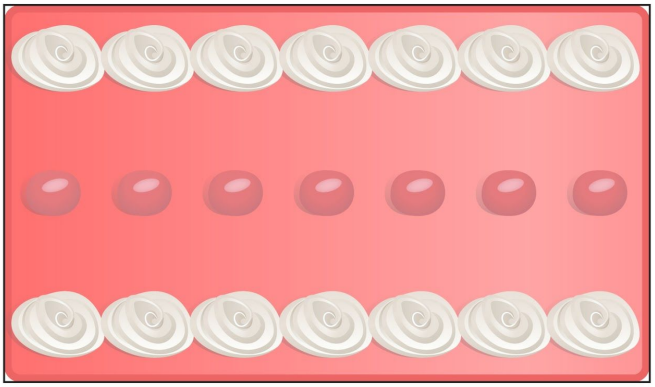

Verdeel de taart in 2 gelijke stukken.

Opgave 2

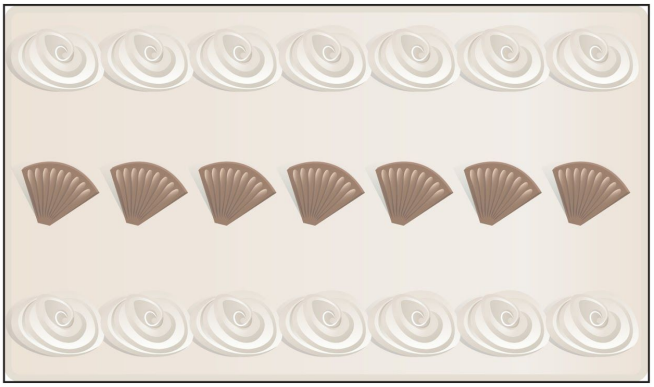

Verdeel de taart in 3 gelijke stukken.

.

Opgave 3

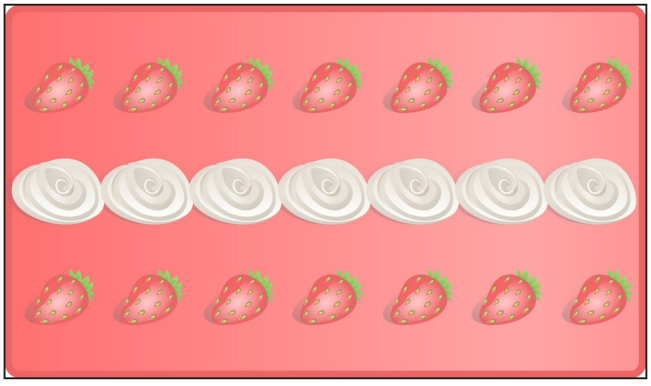

Verdeel de taart in 4 gelijke stukken.

.

Opgave 4

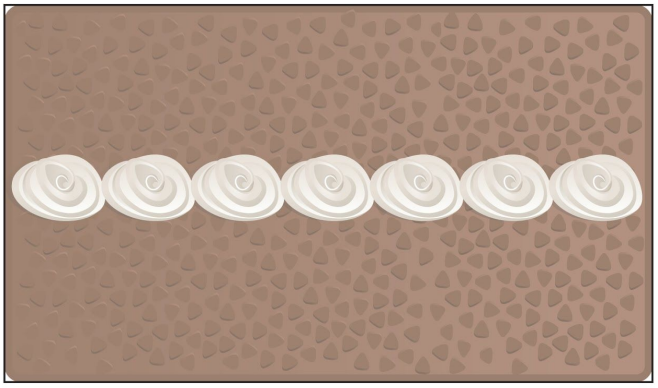

Verdeel de taart in 5 gelijke stukken.

.

Opgave 5

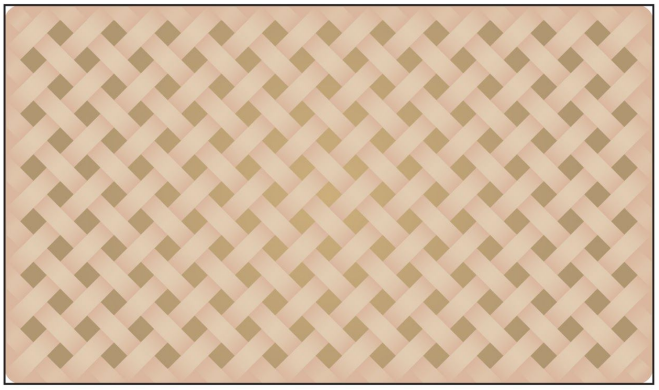

Verdeel de taart in 6 gelijke stukken.

.

Opgave 6

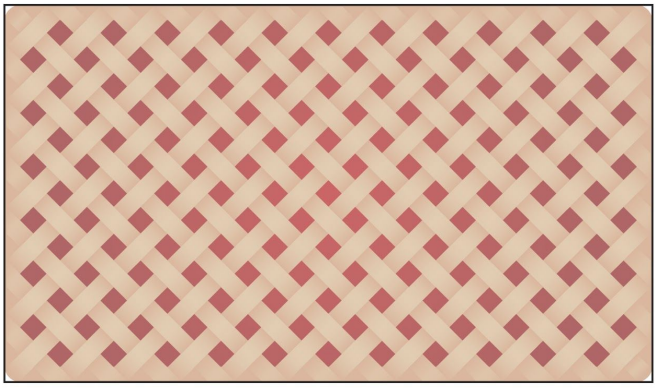

Verdeel de taart in 8 gelijke stukken.

.

Opgave 7

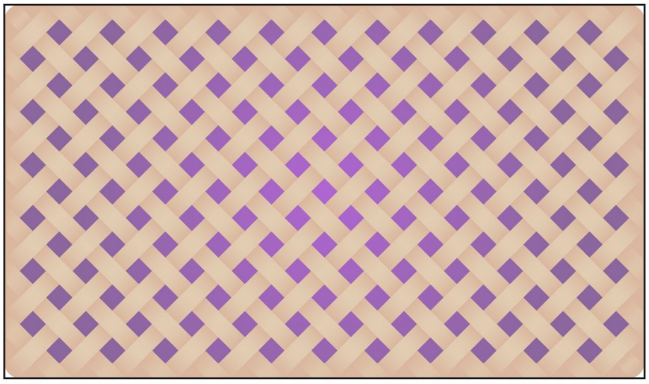

Verdeel de taart in 10 gelijke stukken.

.

Opgave 8

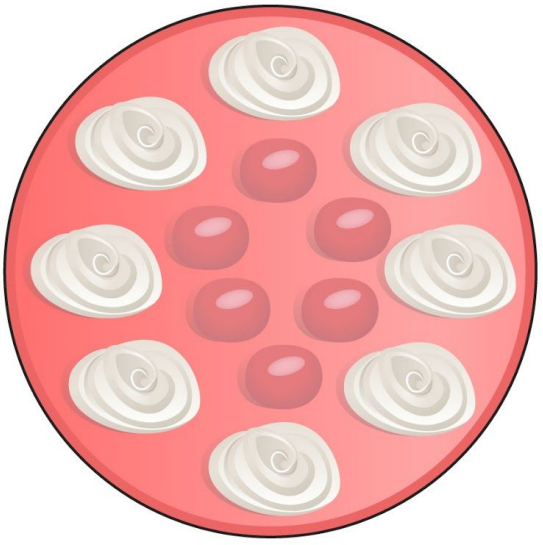

Verdeel de taart in 2 gelijke stukken.

.

Naam: _____

Opgave 9

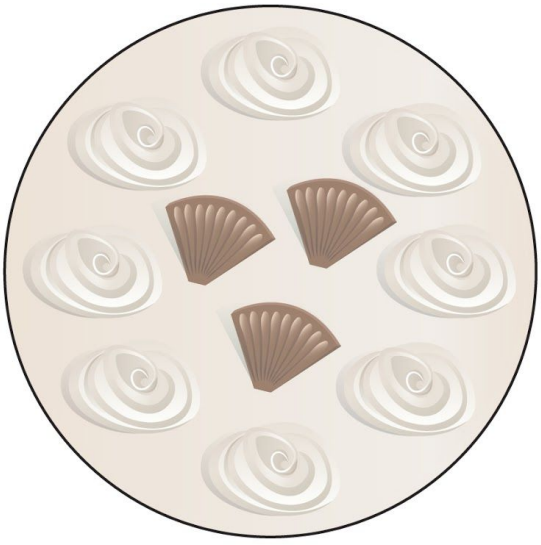

Verdeel de taart in 3 gelijke stukken.

.

Opgave 10

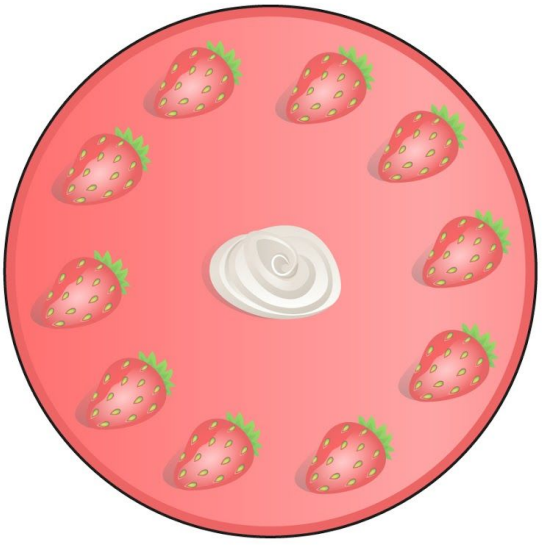

Verdeel de taart in 4 gelijke stukken.

.

Opgave 11

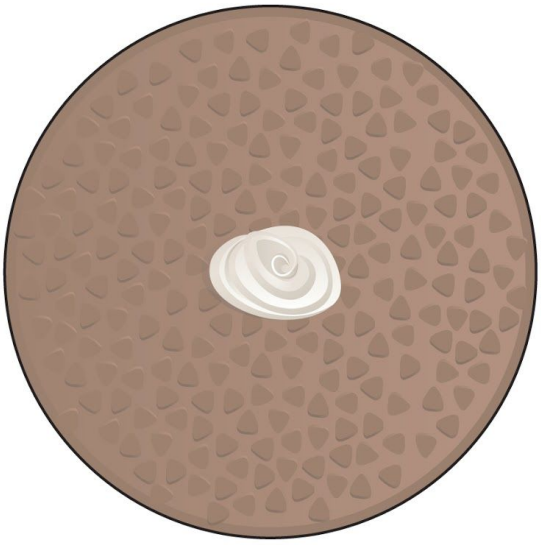

Verdeel de taart in 5 gelijke stukken.

.

Opgave 12

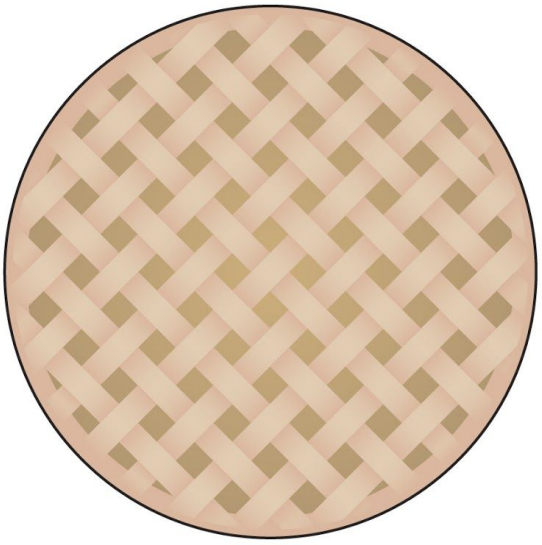

Verdeel de taart in 2 gelijke stukken.

.

Opgave 13

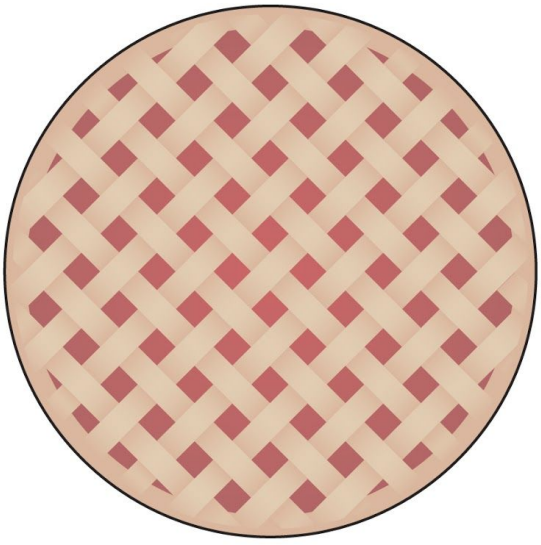

Verdeel de taart in 8 gelijke stukken.

.

Opgave 14

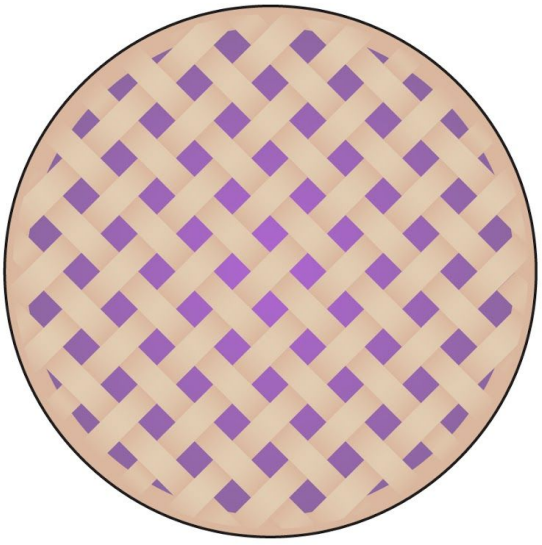

Verdeel de taart in 10 gelijke stukken.

Opgave 15

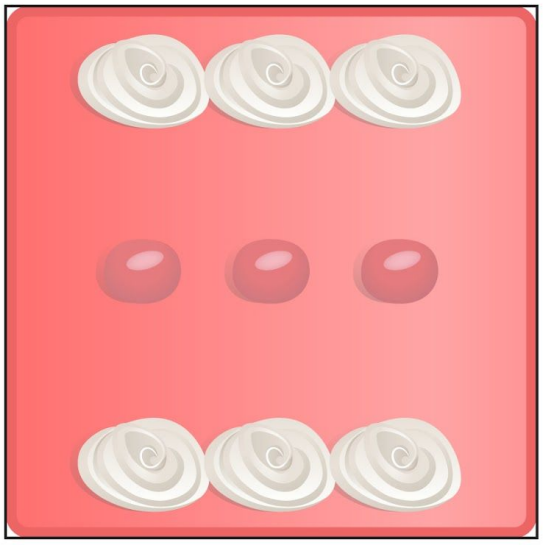

Verdeel de taart in 2 gelijke stukken.

.

Opgave 16

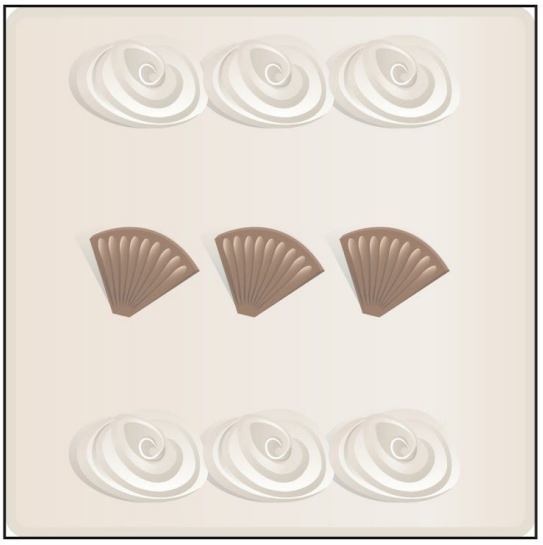

Verdeel de taart in 3 gelijke stukken.

.

Naam: _____

Opgave 17

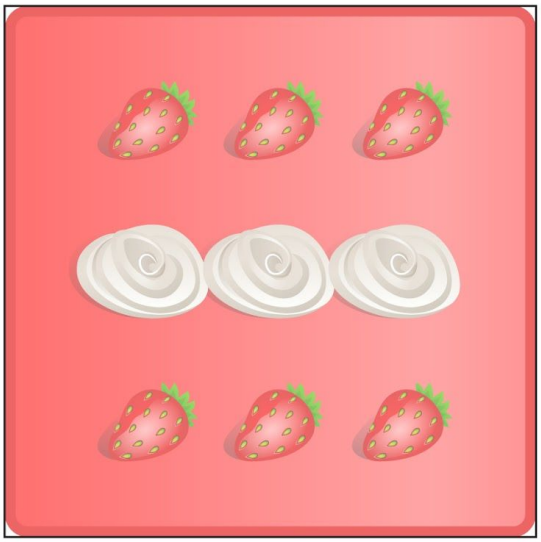

Verdeel de taart in 4 gelijke stukken.

Opgave 18

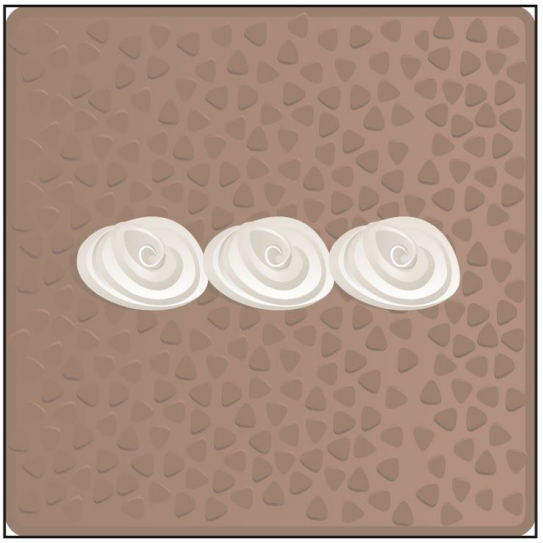

Verdeel de taart in 5 gelijke stukken.

.

Opgave 19

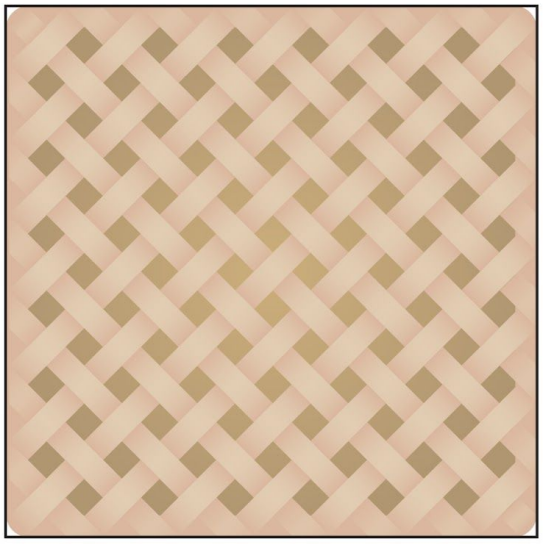

Verdeel de taart in 6 gelijke stukken.

.

Opgave 20

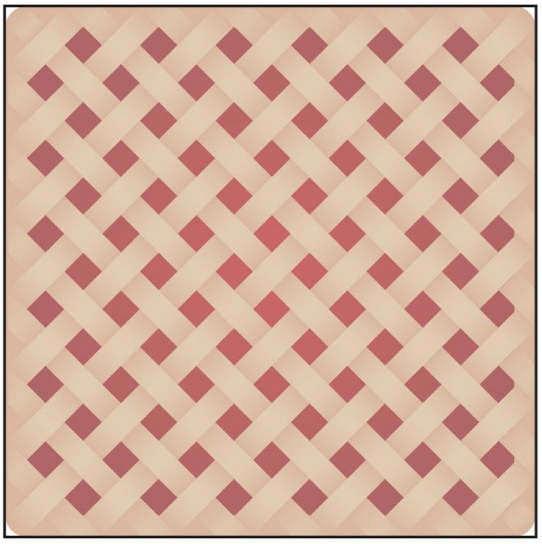

Verdeel de taart in 8 gelijke stukken.

.

Opgave 21

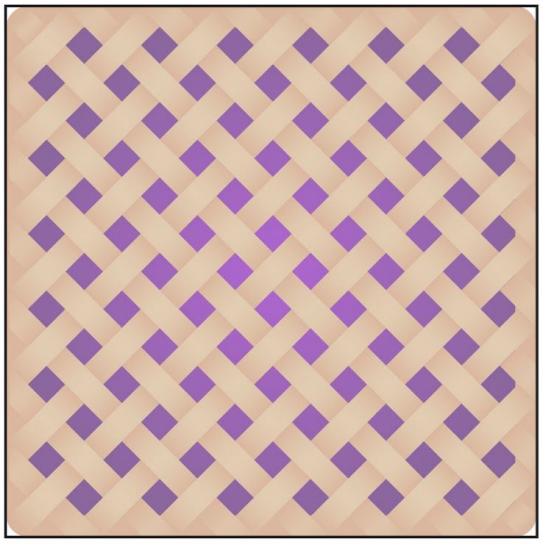

Verdeel de taart in 10 gelijke stukken.

.

Opgave 22

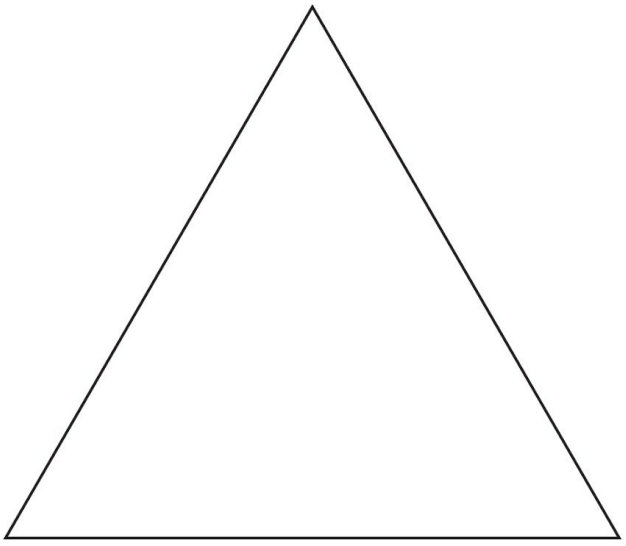

Verdeel de driehoek in 2 gelijke stukken.

.

Opgave 23

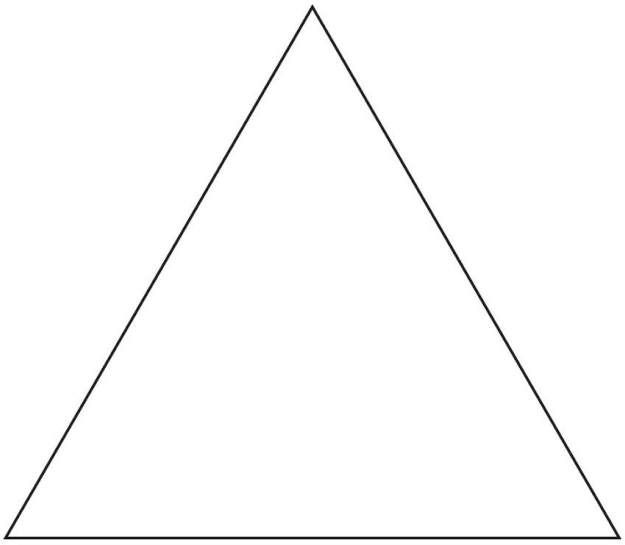

Verdeel de driehoek in 3 gelijke stukken.

.

Opgave 24

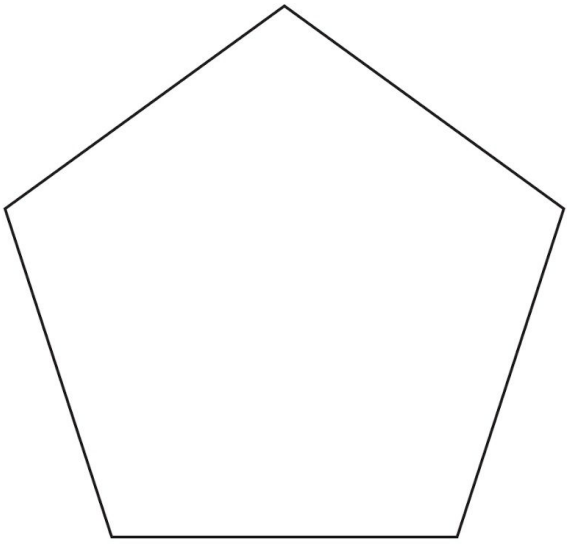

Verdeel de vijfhoek in 5 gelijke stukken.

Naam: _____

Opgave 25

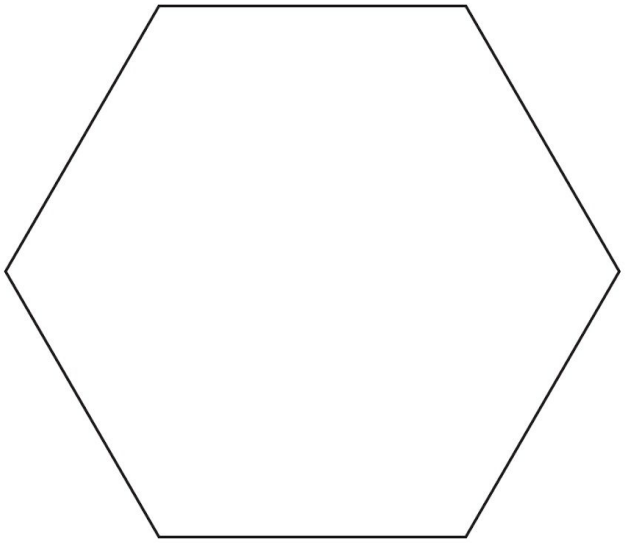

Verdeel de zeshoek in 6 gelijke stukken.

.

Opgave 26

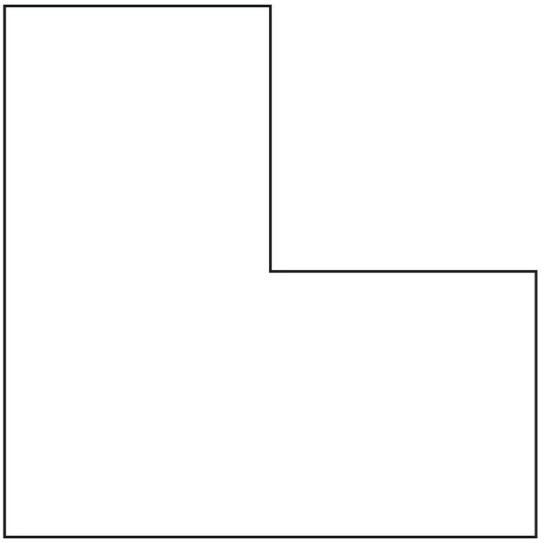

Verdeel het figuur in 3 gelijke stukken.

.

Opgave 27

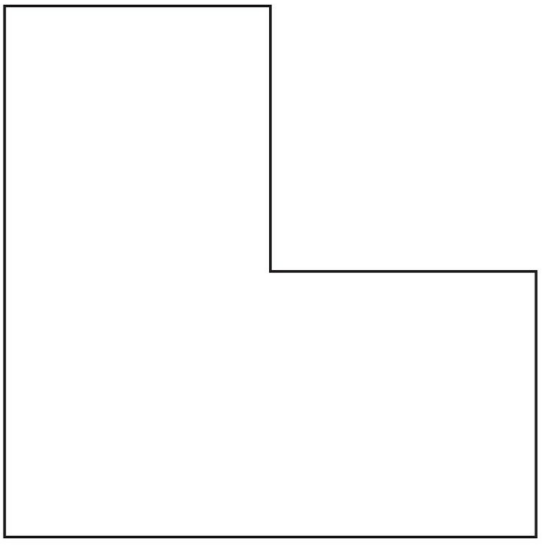

Verdeel het figuur in 6 gelijke stukken.

.

Opgave 28

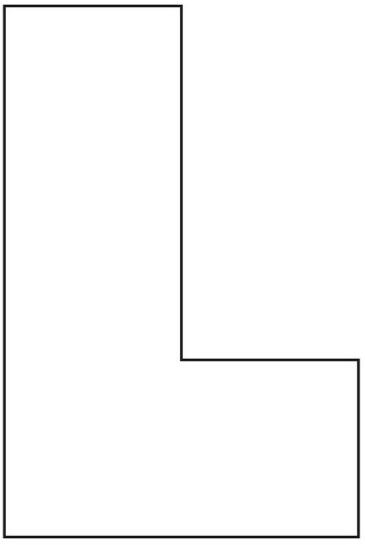

Verdeel het figuur in 4 gelijke stukken.

Opgave 29

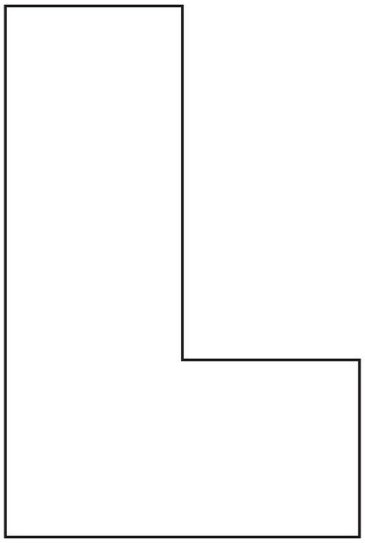

Verdeel het figuur in 8 gelijke stukken.

.

.

Opgave 30

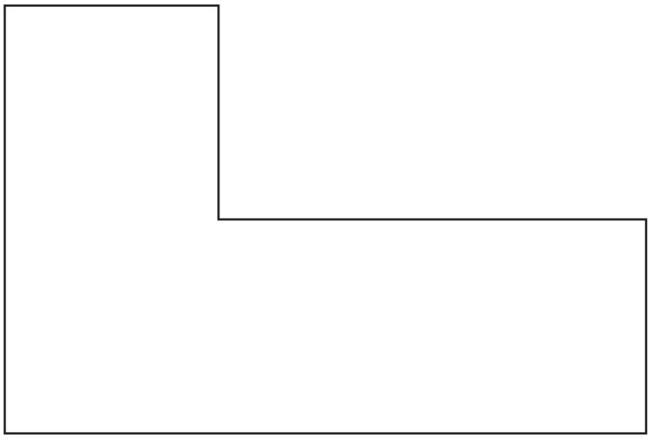

Verdeel het figuur in 4 gelijke stukken.

.

.