Naam: _____

Meten 002

Liniaal

Eiland: Opmeten van lengte
Doel: Meten van lengte van lijnen met een meetinstrument

Opgave 1

Hoeveel centimeter is de lijn? *Vul het antwoord in op je scherm.*

_____

Opgave 2

Hoeveel centimeter is de lijn? *Vul het antwoord in op je scherm.*

_____

Opgave 3

Hoeveel centimeter is de lijn? *Vul het antwoord in op je scherm.*

_____

Opgave 4

Hoeveel centimeter is de lijn? *Vul het antwoord in op je scherm.*

_____

Opgave 5

Hoeveel centimeter is de lijn? *Vul het antwoord in op je scherm.*

_____

Opgave 6

Hoeveel centimeter is de lijn? *Vul het antwoord in op je scherm.*

_____

Naam: _____

Opgave 7

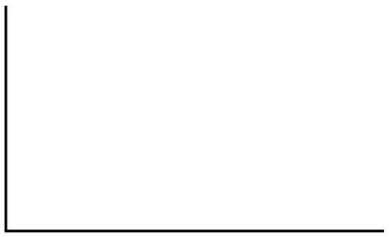

Hoeveel centimeter is de lijn? *Vul het antwoord in op je scherm.*

Opgave 8

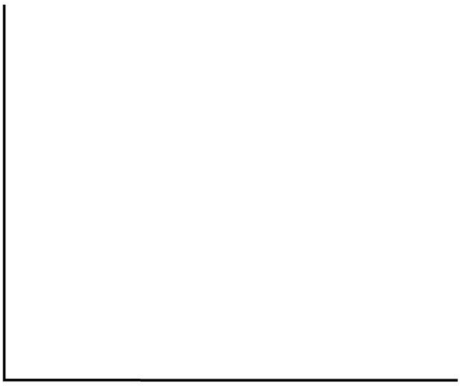

Hoeveel centimeter is de lijn? *Vul het antwoord in op je scherm.*

Opgave 9

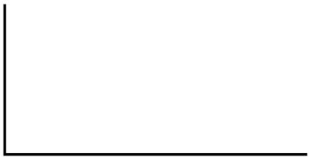

Hoeveel centimeter is de lijn? *Vul het antwoord in op je scherm.*

Opgave 10

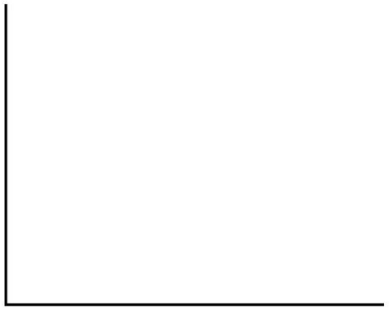

Hoeveel centimeter is de lijn? *Vul het antwoord in op je scherm.*

Naam: _____

Opgave 11

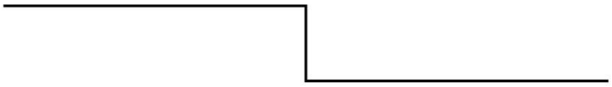

Hoeveel centimeter is de lijn? *Vul het antwoord in op je scherm.*

Opgave 12

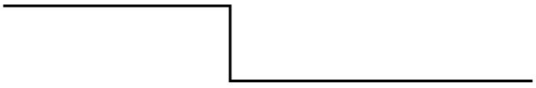

Hoeveel centimeter is de lijn? *Vul het antwoord in op je scherm.*

Opgave 13

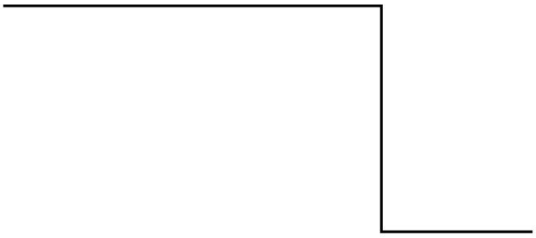

Hoeveel centimeter is de lijn? *Vul het antwoord in op je scherm.*

Opgave 14

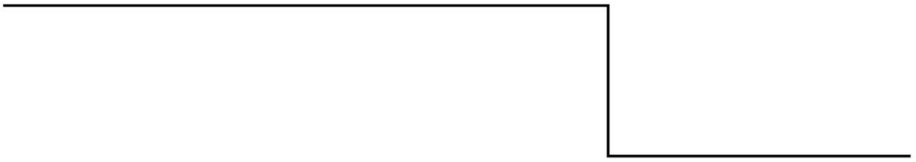

Hoeveel centimeter is de lijn? *Vul het antwoord in op je scherm.*

Opgave 15

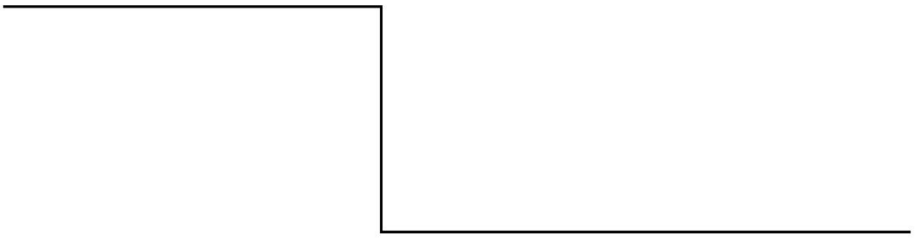

Hoeveel centimeter is de lijn? *Vul het antwoord in op je scherm.*

Opgave 16

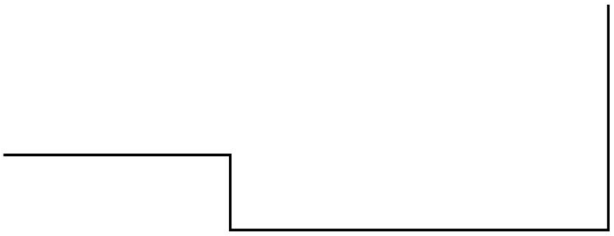

Hoeveel centimeter is de lijn? *Vul het antwoord in op je scherm.*

Opgave 17

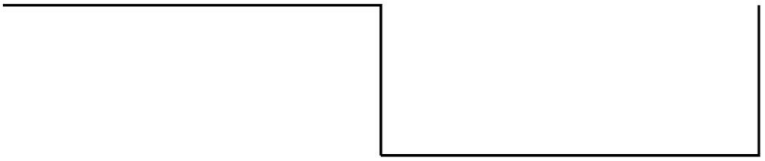

Hoeveel centimeter is de lijn? *Vul het antwoord in op je scherm.*

Opgave 18

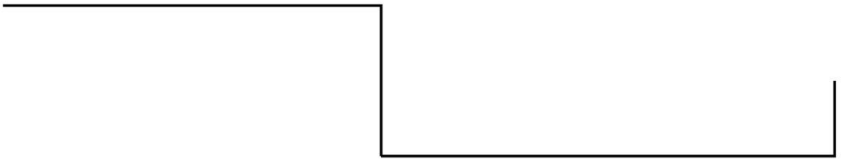

Hoeveel centimeter is de lijn? *Vul het antwoord in op je scherm.*

Opgave 19

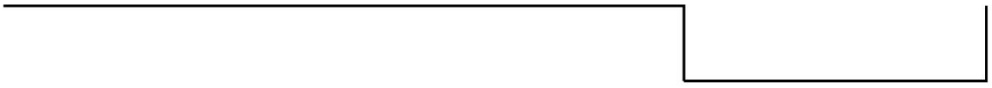

Hoeveel centimeter is de lijn? *Vul het antwoord in op je scherm.*

Opgave 20

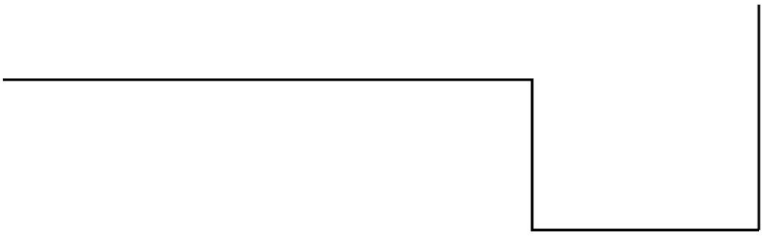

Hoeveel centimeter is de lijn? *Vul het antwoord in op je scherm.*

Opgave 21

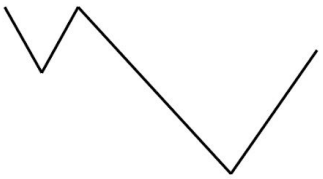

Hoeveel centimeter is de lijn? *Vul het antwoord in op je scherm.*

Opgave 22

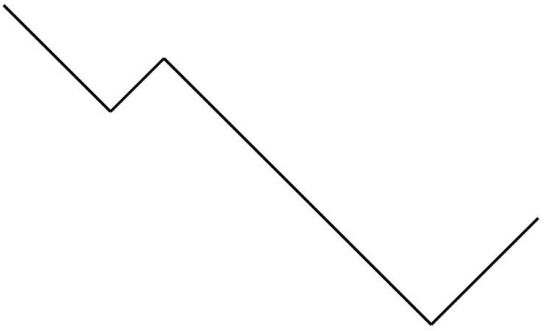

Hoeveel centimeter is de lijn? *Vul het antwoord in op je scherm.*

Opgave 23

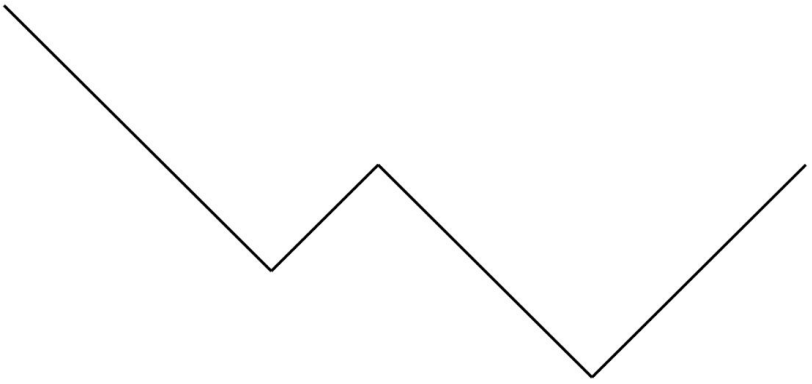

Hoeveel centimeter is de lijn? *Vul het antwoord in op je scherm.*

Opgave 24

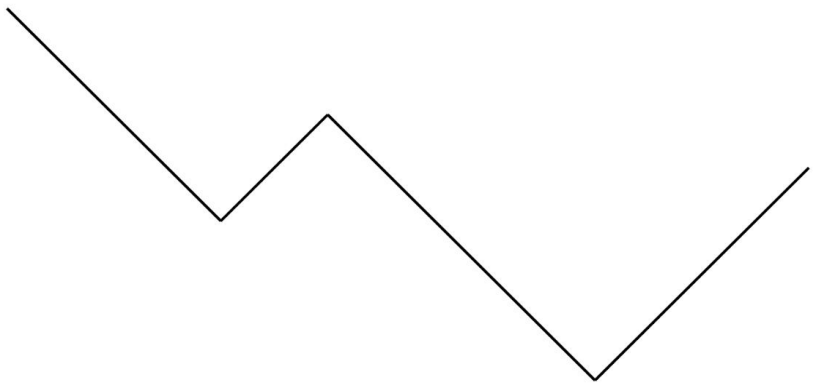

Hoeveel centimeter is de lijn? *Vul het antwoord in op je scherm.*

Opgave 25

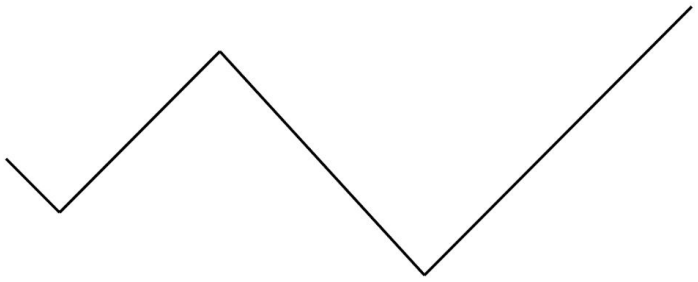

Hoeveel centimeter is de lijn? *Vul het antwoord in op je scherm.*

Opgave 26

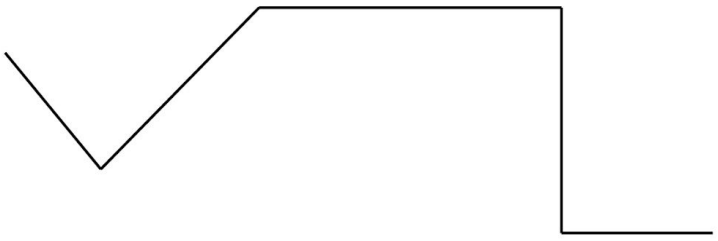

Hoeveel centimeter is de lijn? *Vul het antwoord in op je scherm.*

Opgave 27

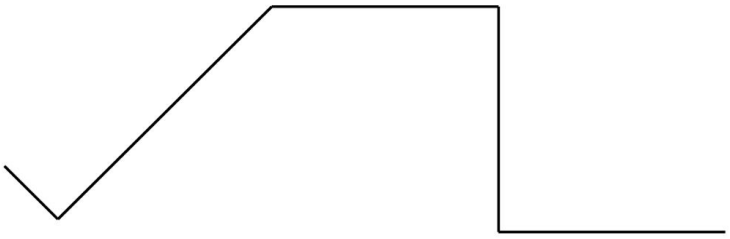

Hoeveel centimeter is de lijn? *Vul het antwoord in op je scherm.*

Opgave 28

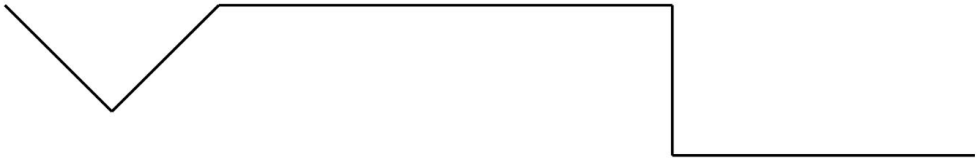

Hoeveel centimeter is de lijn? *Vul het antwoord in op je scherm.*

Opgave 29

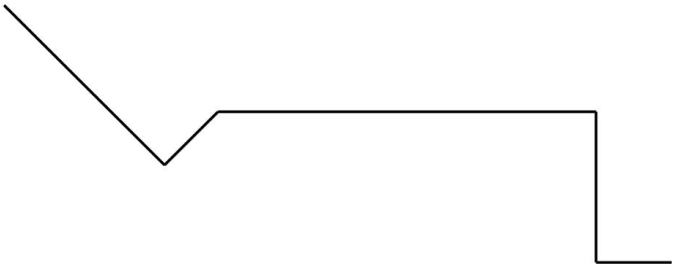

Hoeveel centimeter is de lijn? *Vul het antwoord in op je scherm.*

Opgave 30

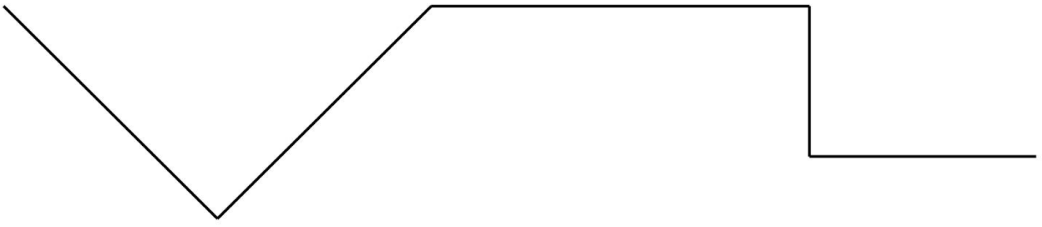

Hoeveel centimeter is de lijn? *Vul het antwoord in op je scherm.*