Naam: _____

Meetkunde 010

Eiland: Hoeken
Doel: Tekenen van figuren met hoeken

Geodriehoek
Liniaal
Potlood

Opgave 1 Teken een figuur met 3 hoeken.

Opgave 2 Teken een figuur met 4 hoeken.

Opgave 3 Teken een figuur met 5 hoeken.

Opgave 4 Teken een figuur met 6 hoeken.

Opgave 5 Teken een figuur met 7 hoeken.

Opgave 6 Teken een figuur met 3 hoeken, waarvan 1 hoek 60 graden is.

Opgave 7 Teken een figuur met 3 hoeken, waarvan 1 hoek 40 graden is.

Opgave 8 Teken een figuur met 3 hoeken, waarvan 1 hoek 55 graden is.

Opgave 9 Teken een figuur met 3 hoeken, waarvan 1 hoek 115 graden is.

Opgave 10 Teken een figuur met 3 hoeken, waarvan 1 hoek 48 graden is.

Opgave 11 Teken een figuur met 4 hoeken, waarvan 1 hoek 90 graden is.

Opgave 12 Teken een figuur met 4 hoeken, waarvan 1 hoek 100 graden is.

Opgave 13 Teken een figuur met 4 hoeken, waarvan 1 hoek 55 graden is.

Opgave 14 Teken een figuur met 4 hoeken, waarvan 1 hoek 125 graden is.

Opgave 15 Teken een figuur met 4 hoeken, waarvan 1 hoek 78 graden is.

Opgave 16 Teken een figuur met 5 hoeken, waarvan 1 hoek 50 graden is.

Opgave 17 Teken een figuur met 5 hoeken, waarvan 1 hoek 80 graden is.

Opgave 18 Teken een figuur met 5 hoeken, waarvan 1 hoek 105 graden is.

Opgave 19 Teken een figuur met 5 hoeken, waarvan 1 hoek 65 graden is.

Opgave 20 Teken een figuur met 5 hoeken, waarvan 1 hoek 91 graden is.

Opgave 21 Teken een figuur met 3 hoeken, waarvan 1 hoek 30 graden is en 1 hoek 60 graden.

Opgave 22 Teken een figuur met 3 hoeken, waarvan 1 hoek 70 graden is en 1 hoek 20 graden.

Opgave 23 Teken een figuur met 3 hoeken, waarvan 1 hoek 45 graden is en 1 hoek 75 graden.

Opgave 24 Teken een figuur met 3 hoeken, waarvan 1 hoek 35 graden is en 1 hoek 80 graden.

Opgave 25 Teken een figuur met 3 hoeken, waarvan 1 hoek 24 graden is en 1 hoek 66 graden.

Opgave 26 Teken een figuur met 4 hoeken, waarvan 1 hoek 100 graden is en 1 hoek 70 graden.

Opgave 27 Teken een figuur met 4 hoeken, waarvan 1 hoek 160 graden is en 1 hoek 30 graden.

Opgave 28 Teken een figuur met 4 hoeken, waarvan 1 hoek 125 graden is en 1 hoek 80 graden.

Opgave 29 Teken een figuur met 4 hoeken, waarvan 1 hoek 45 graden is en 1 hoek 125 graden.

Opgave 30 Teken een figuur met 4 hoeken, waarvan 1 hoek 88 graden is en 1 hoek 72 graden.