Naam: _____

Meten 023

Eiland: Kennismaken met oppervlakte
Doel: Tekenen van figuren op hokjes.

Liniaal
Kleurpotloden

Opgave 1

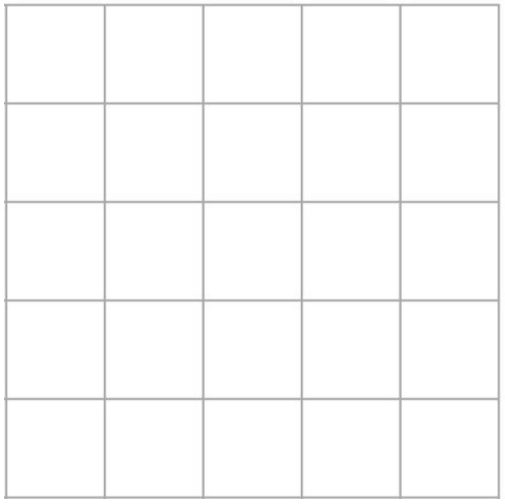

Teken een figuur van 3 hokjes.

Opgave 2

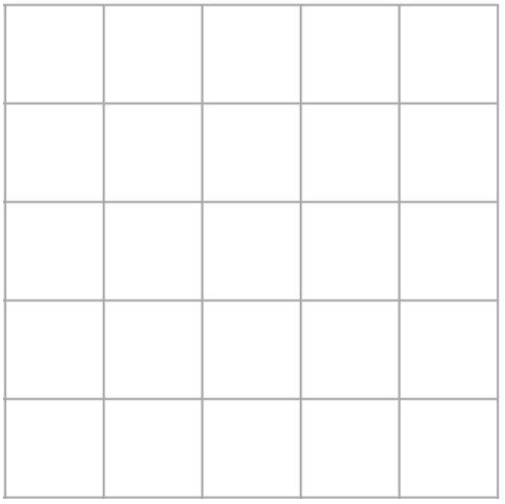

Teken een figuur van 4 hokjes.

Opgave 3

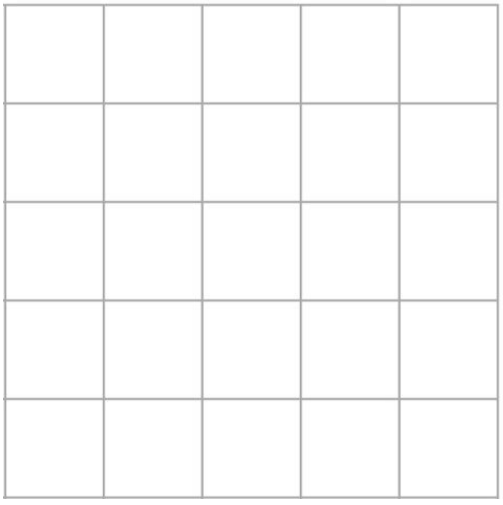

Teken een figuur van 5 hokjes.

Opgave 4

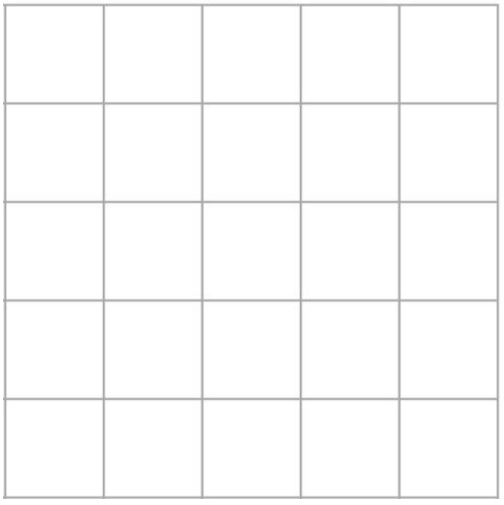

Teken een figuur van 6 hokjes.

Naam: _____

Opgave 5

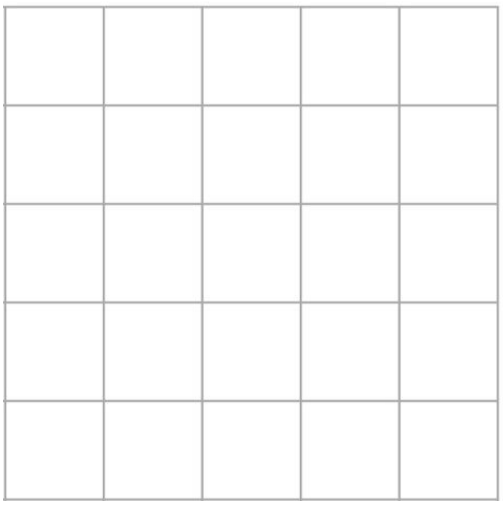

Teken een figuur van 7 hokjes.

Opgave 6

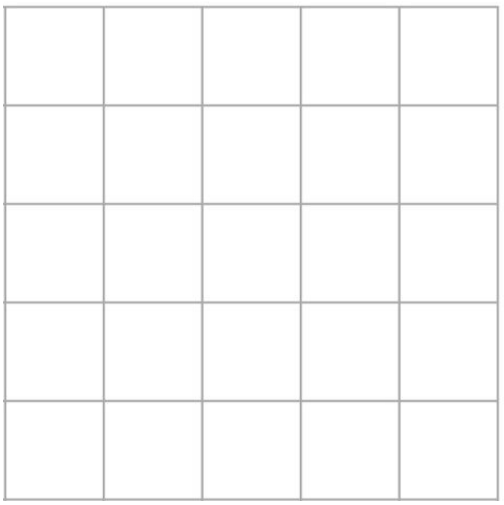

Teken een figuur van 8 hokjes.

Opgave 7

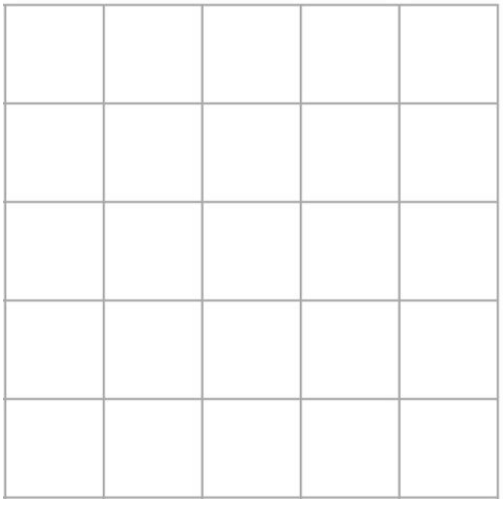

Teken een figuur van 9 hokjes.

Opgave 8

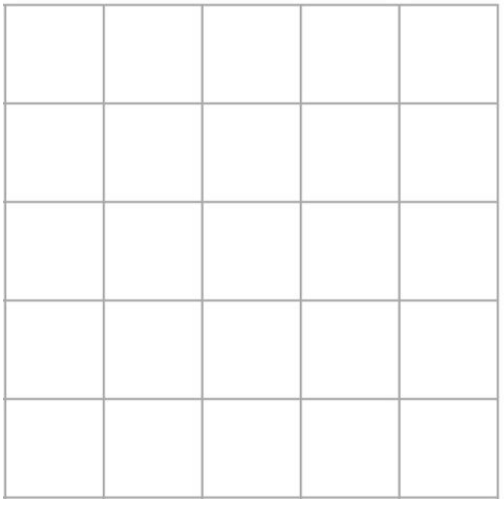

Teken een figuur van 10 hokjes.

Naam: _____

Opgave 9

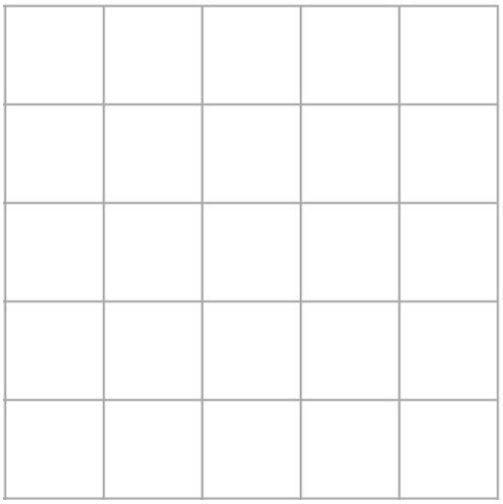

Teken twee figuren van 2 hokjes.

Opgave 10

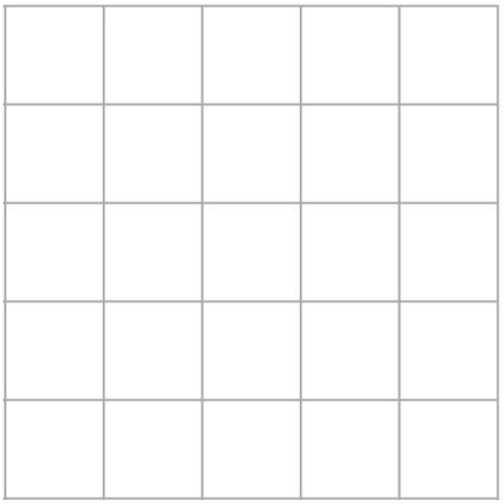

Teken twee figuren van 3 hokjes.

Opgave 11

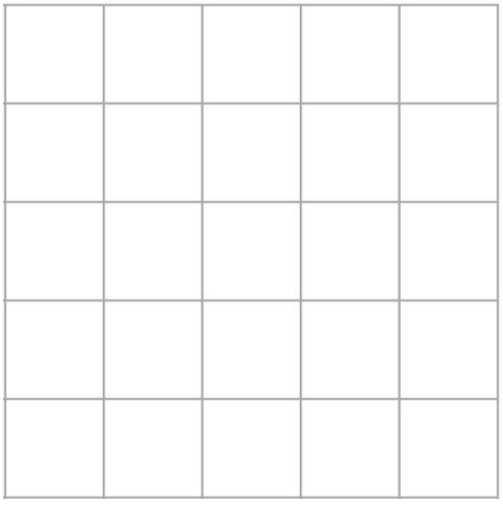

Teken twee figuren van 4 hokjes.

Opgave 12

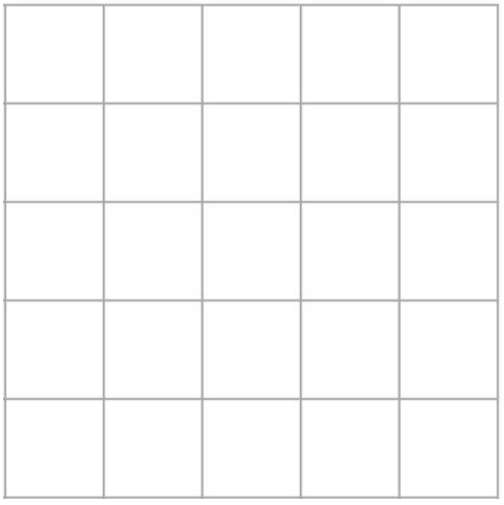

Teken twee figuren van 5 hokjes.

Naam: _____

Opgave 13

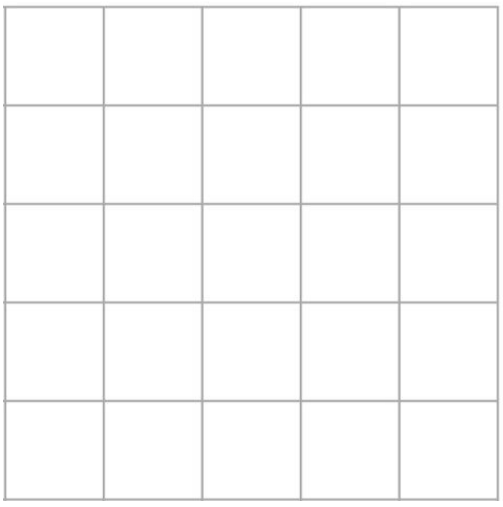

Teken twee figuren van 6 hokjes.

Opgave 14

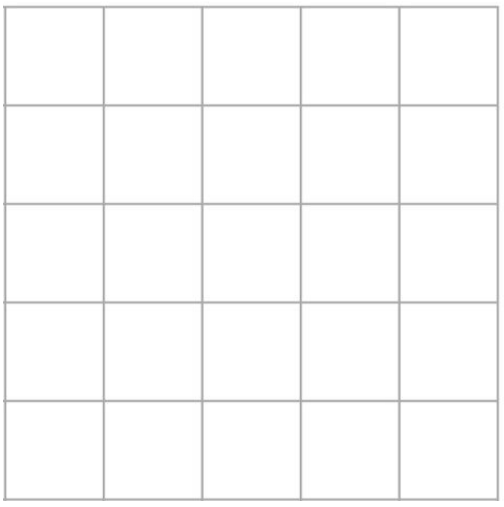

Teken drie figuren van 2 hokjes.

Opgave 15

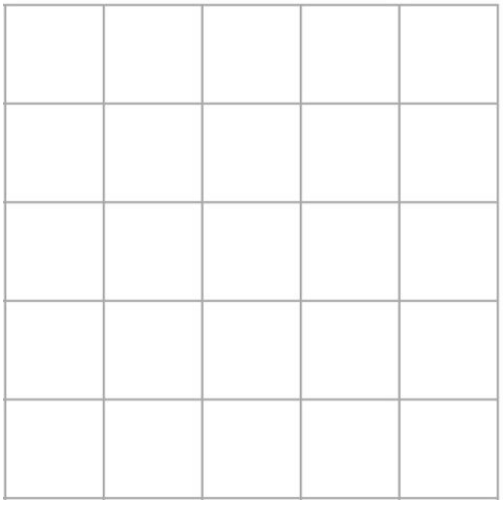

Teken drie figuren van 3 hokjes.

Opgave 16

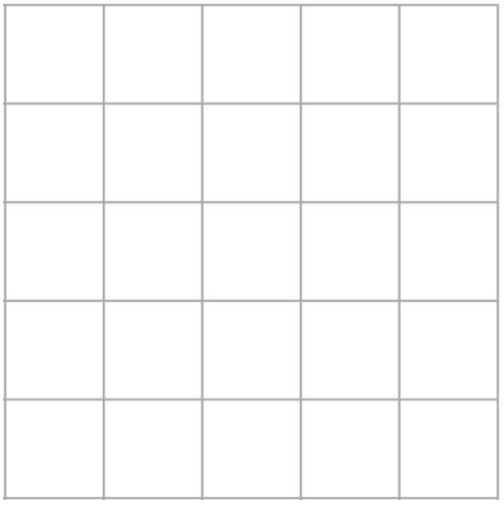

Teken drie figuren van 4 hokjes.

Naam: _____

Opgave 17

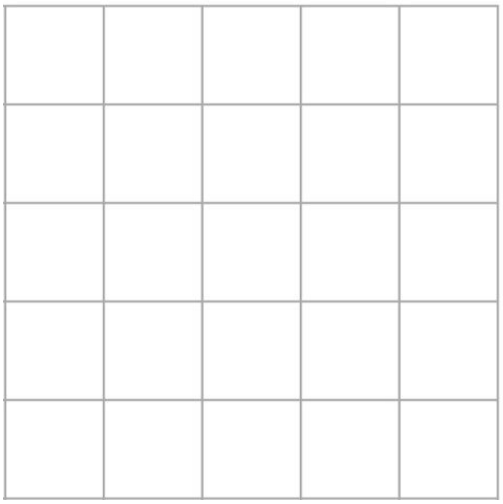

Teken een figuur. Bedenk zelf het aantal hokjes. *Hoeveel hokjes?*

Opgave 18

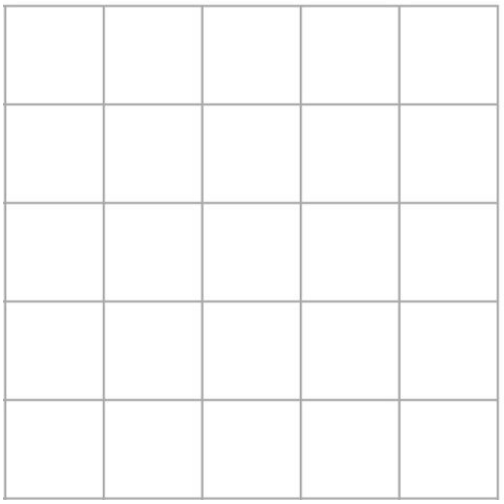

Teken een figuur. Bedenk zelf het aantal hokjes. *Hoeveel hokjes?*

Opgave 19

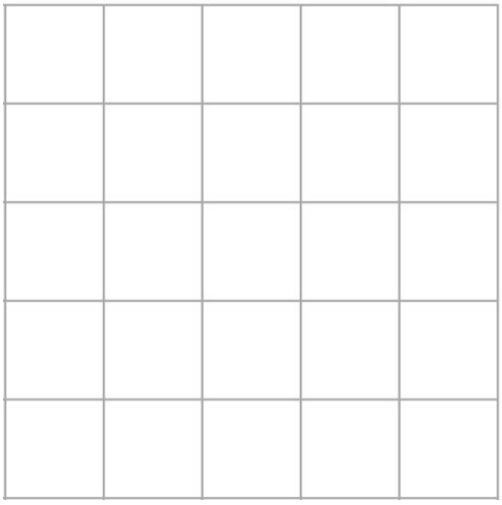

Teken een figuur. Bedenk zelf het aantal hokjes. *Hoeveel hokjes?*

Opgave 20

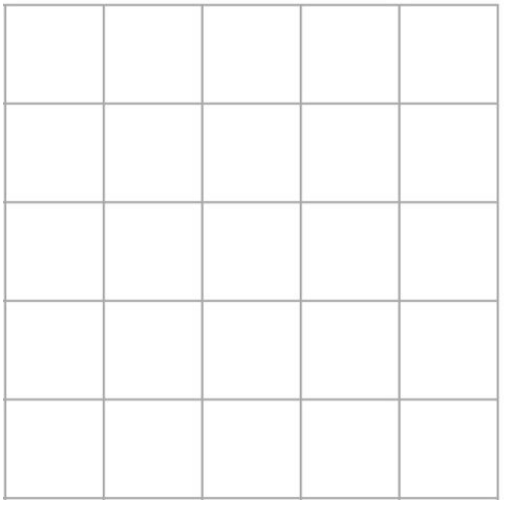

Teken een figuur. Bedenk zelf het aantal hokjes. *Hoeveel hokjes?*