Naam: _____

Meten 022

Liniaal

Kleurpotloden

Eiland: Opmeten van lengte
Doel: Meten van eenvoudige lijnen met een meetinstrument

Opgave 1

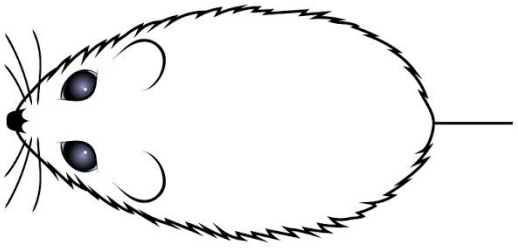

Hoe lang is de staart?

Vul het antwoord in op je scherm.

Opgave 2

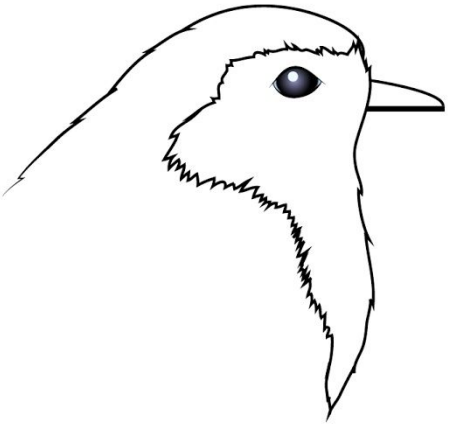

Hoe lang is de snavel?

Vul het antwoord in op je scherm.

Opgave 3

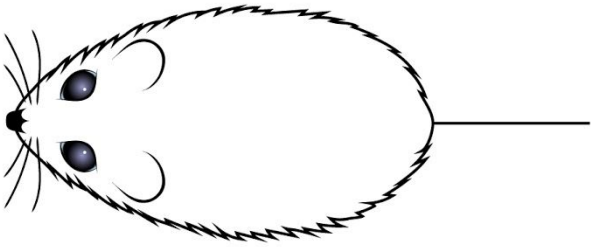

Hoe lang is de staart?

Vul het antwoord in op je scherm.

Opgave 4

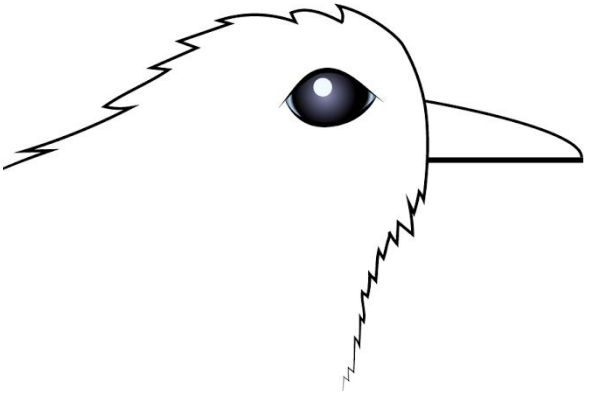

Hoe lang is de snavel?

Vul het antwoord in op je scherm.

Naam: _____

Opgave 5

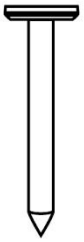

Hoe lang is de spijker?
Vul het antwoord in op je scherm.

Opgave 6

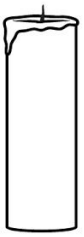

Hoe lang is de kaars?
Vul het antwoord in op je scherm.

Opgave 7

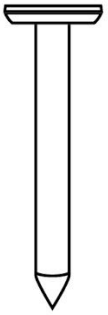

Hoe lang is de spijker?
Vul het antwoord in op je scherm.

Opgave 8

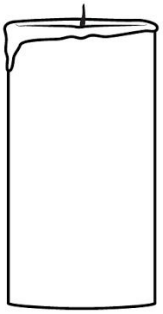

Hoe lang is de kaars?
Vul het antwoord in op je scherm.

Opgave 9

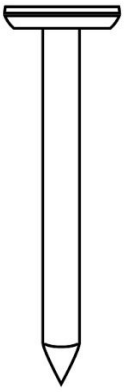

Hoe lang is de spijker?
Vul het antwoord in op je scherm.

Opgave 10

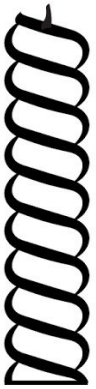

Hoe lang is de kaars?
Vul het antwoord in op je scherm.

Opgave 11

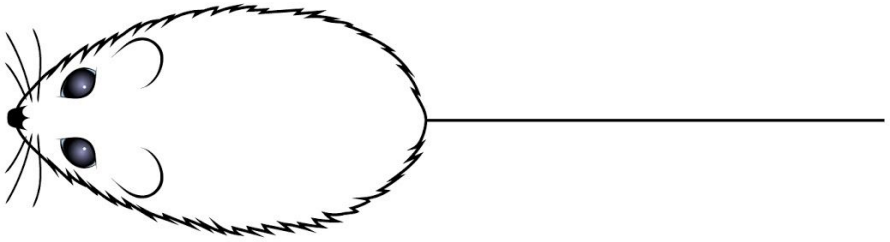

Hoe lang is de staart? *Vul het antwoord in op je scherm.*

Opgave 12

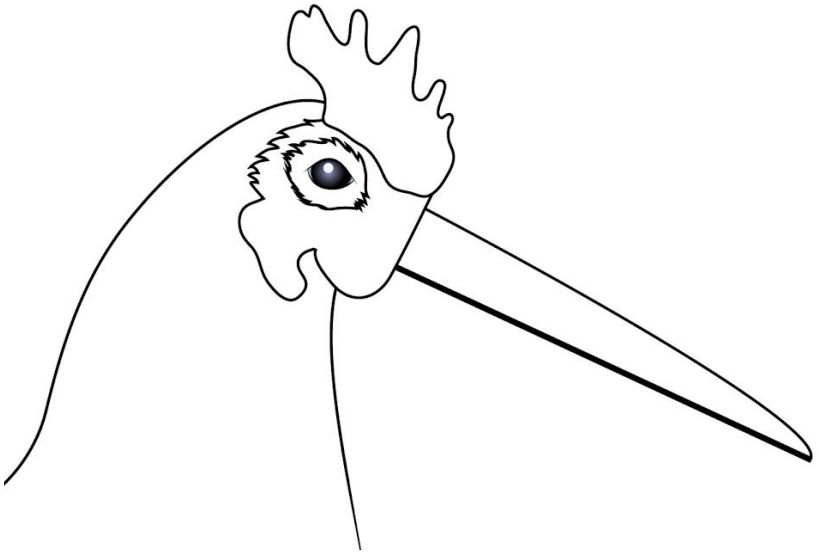

Hoe lang is de snavel? *Vul het antwoord in op je scherm.*

Opgave 13

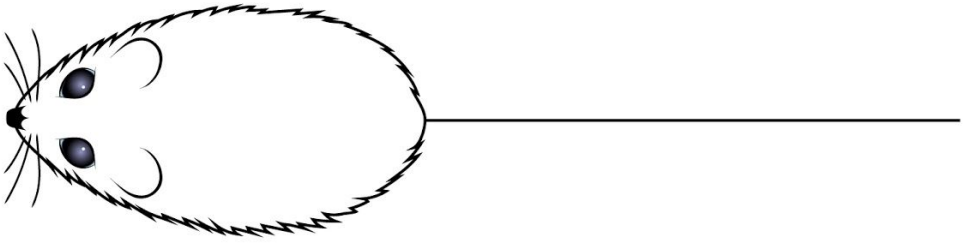

Hoe lang is de staart? *Vul het antwoord in op je scherm.*

Naam: _____

Opgave 14

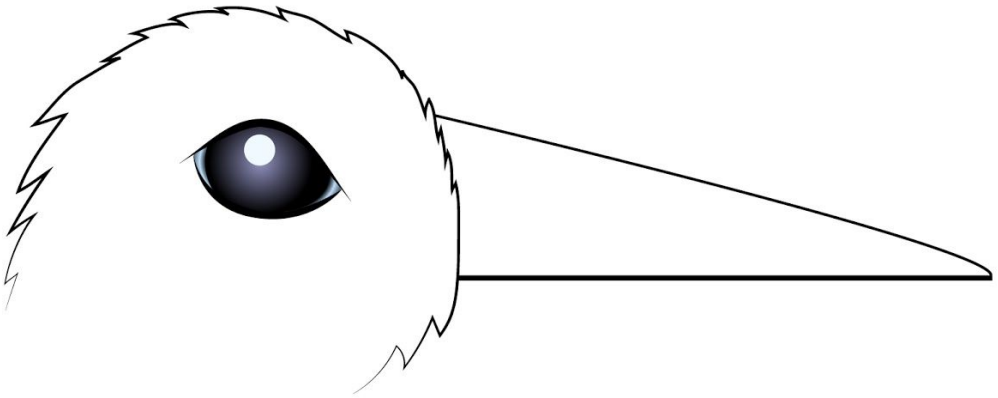

Hoe lang is de snavel? *Vul het antwoord in op je scherm.*

Opgave 15

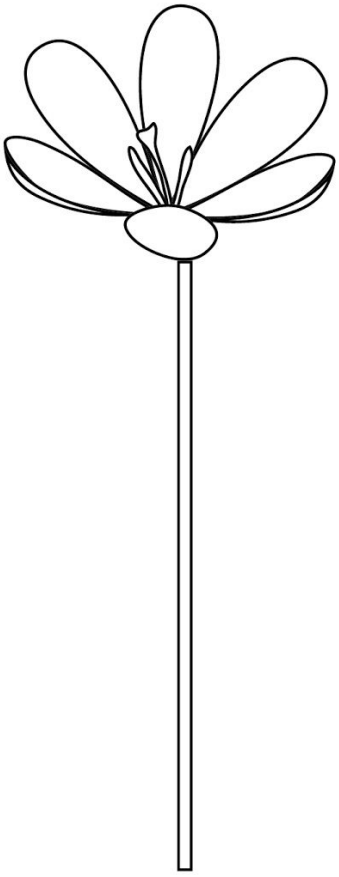

Hoe lang is de steel van de bloem?
Vul het antwoord in op je scherm.

Opgave 16

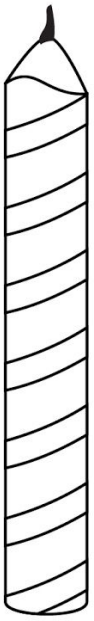

Hoe lang is de kaars?
Vul het antwoord in op je scherm.

Opgave 17

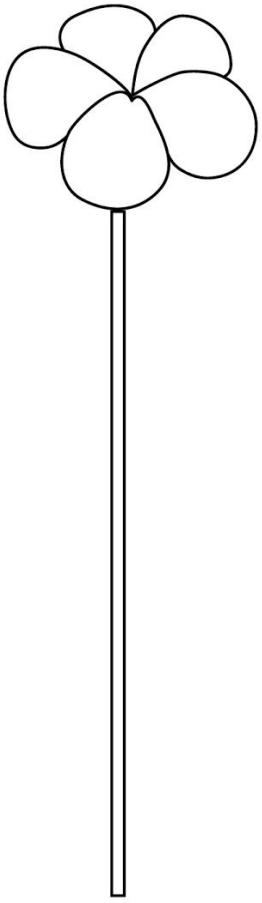

Hoe lang is de steel van de bloem?
Vul het antwoord in op je scherm.

Naam: _____

Opgave 18

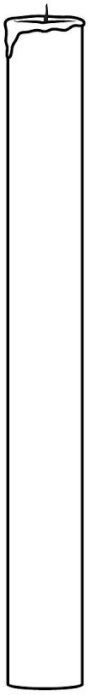

Hoe lang is de kaars?
Vul het antwoord in op je scherm.

Opgave 19

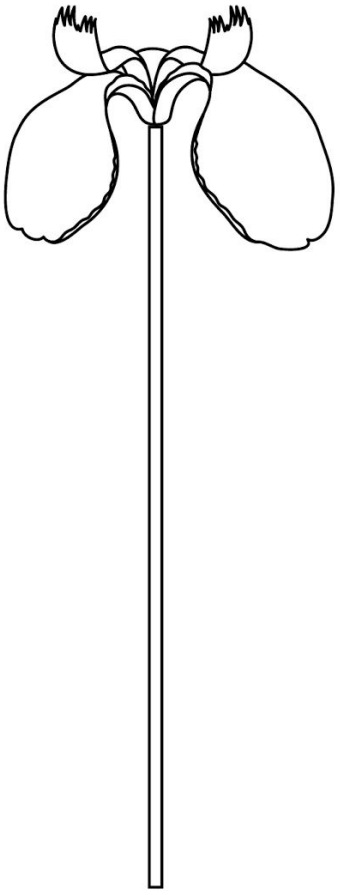

Hoe lang is de steel van de bloem?
Vul het antwoord in op je scherm.

Opgave 20

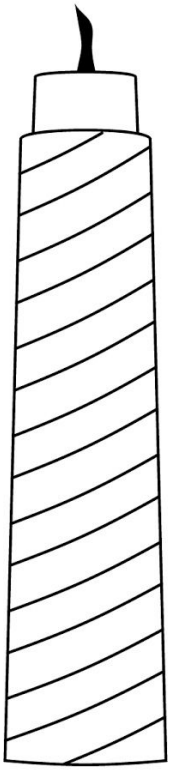

Hoe lang is de kaars?
Vul het antwoord in op je scherm.

Opgave 21

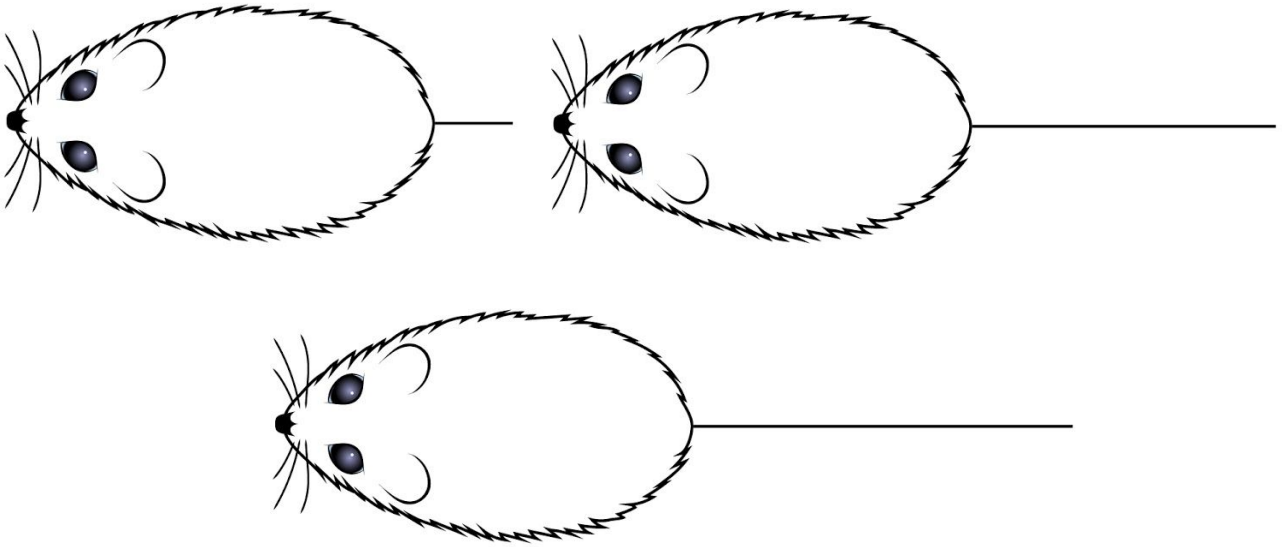

Kleur de muis met een staart van 4 cm.

Opgave 22

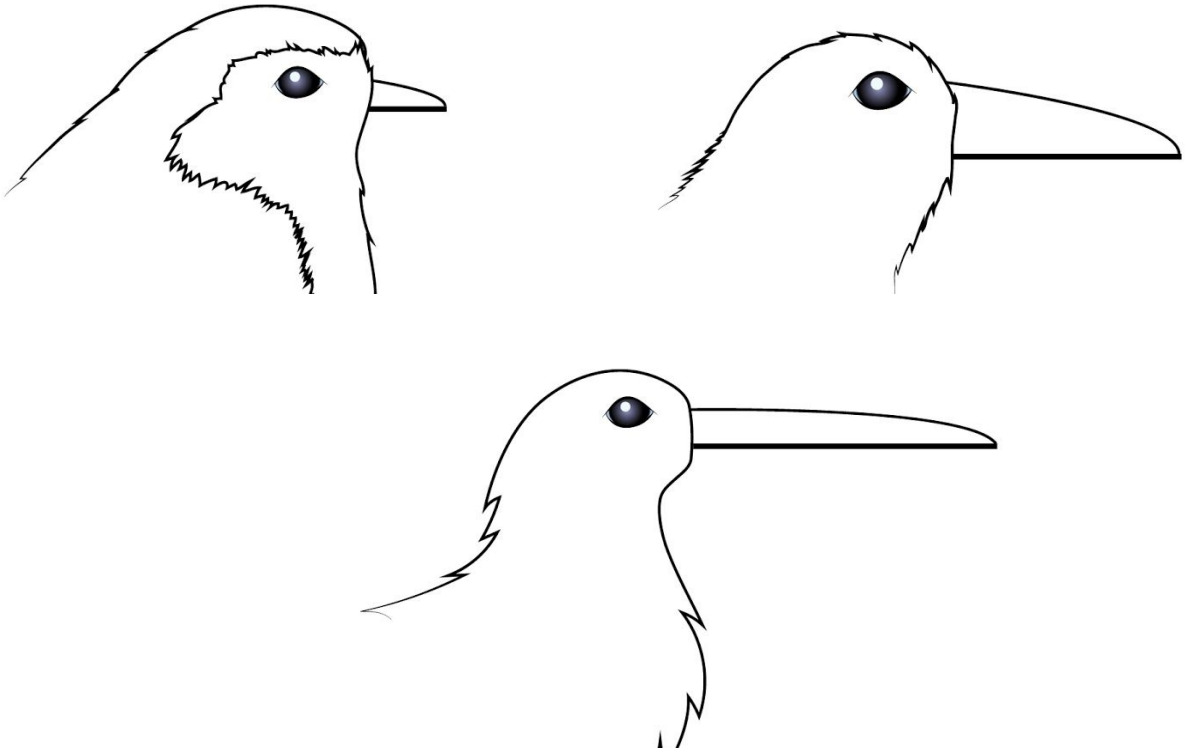

Kleur de vogel met een snavel van 3 cm.

Opgave 23

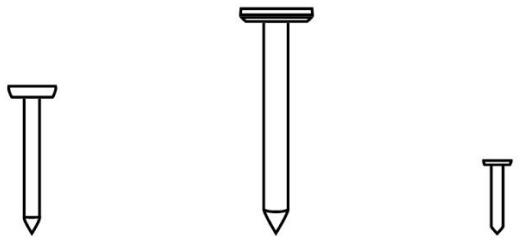

Kleur de spijker met een lengte van 2 cm.

Opgave 24

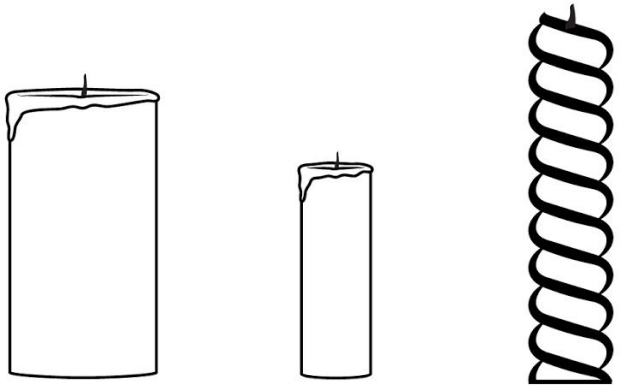

Kleur de kaars met een lengte van 5 cm.

Opgave 25

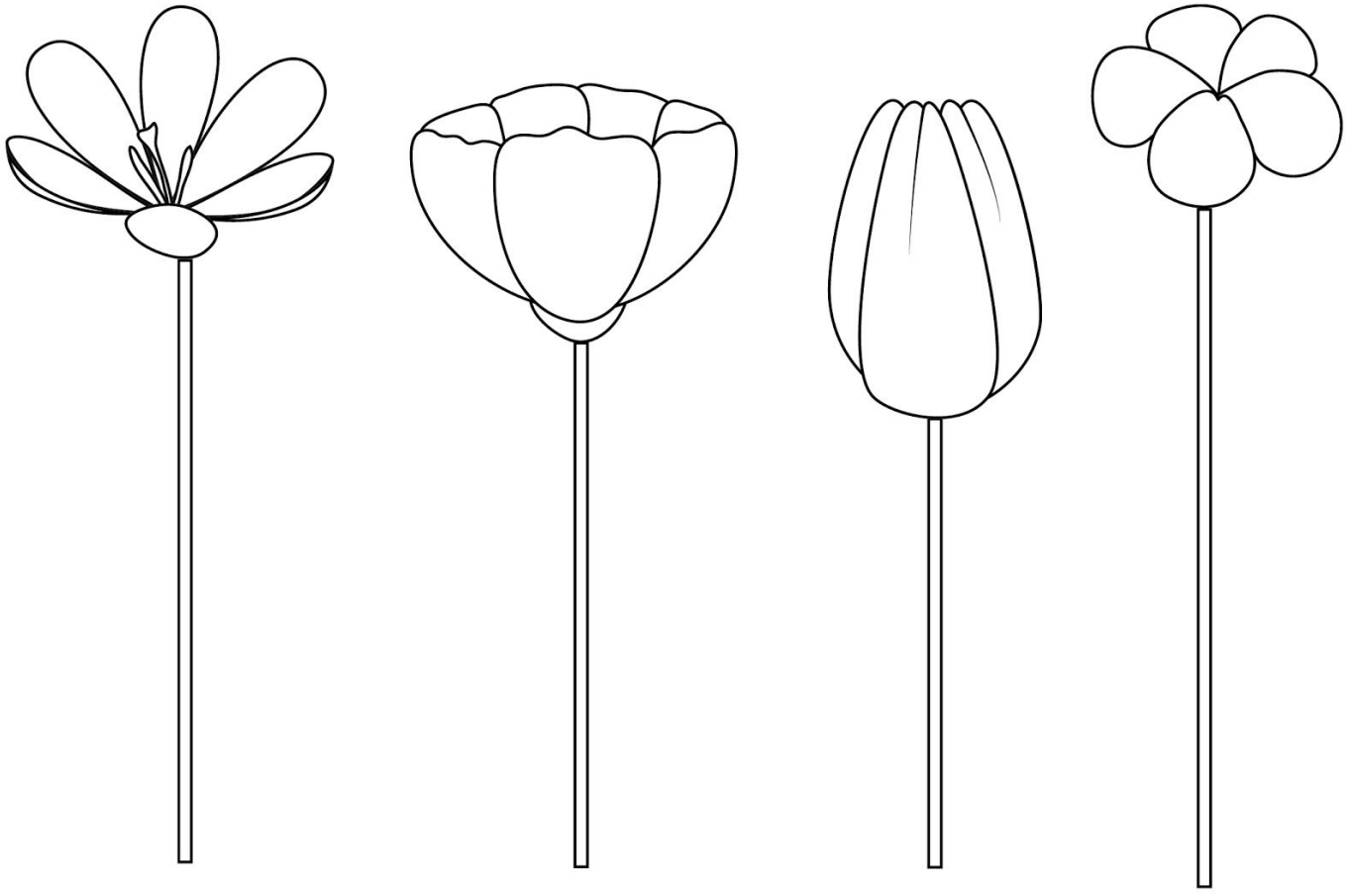

Kleur de bloem met een steel van 7 cm.

Opgave 26

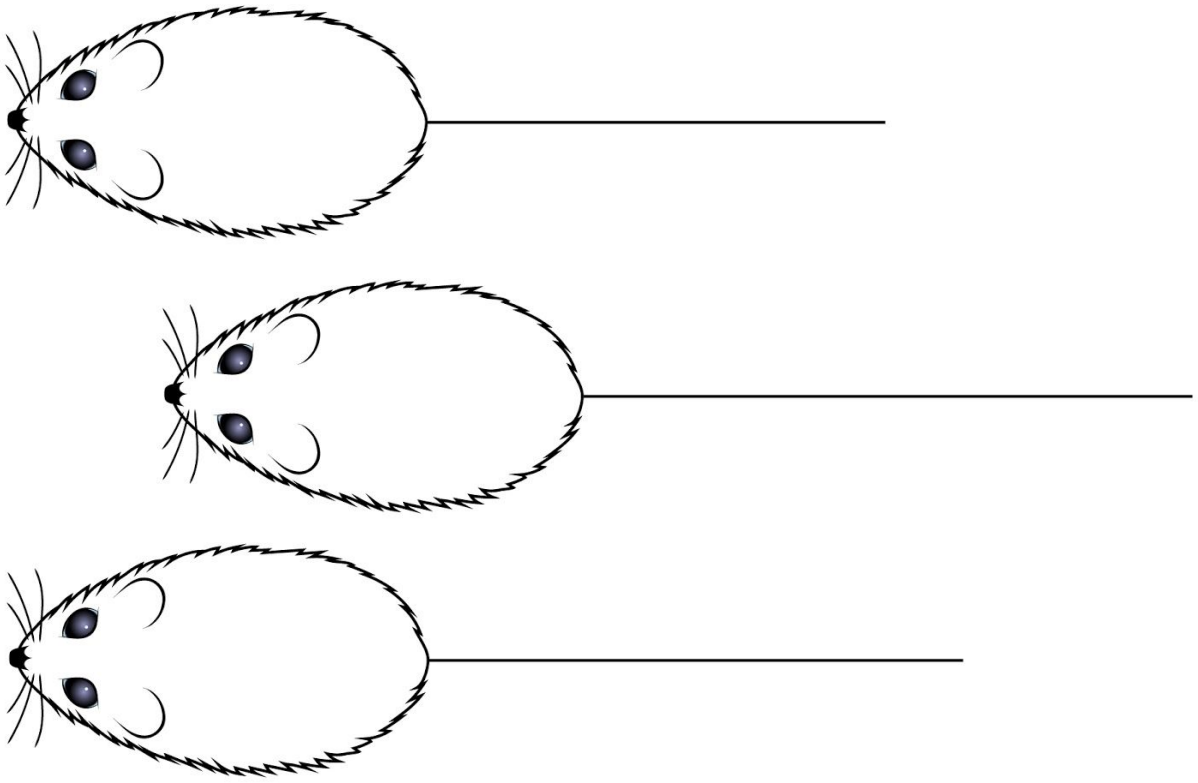

Kleur de muis met een staart van 8 cm.

Opgave 27

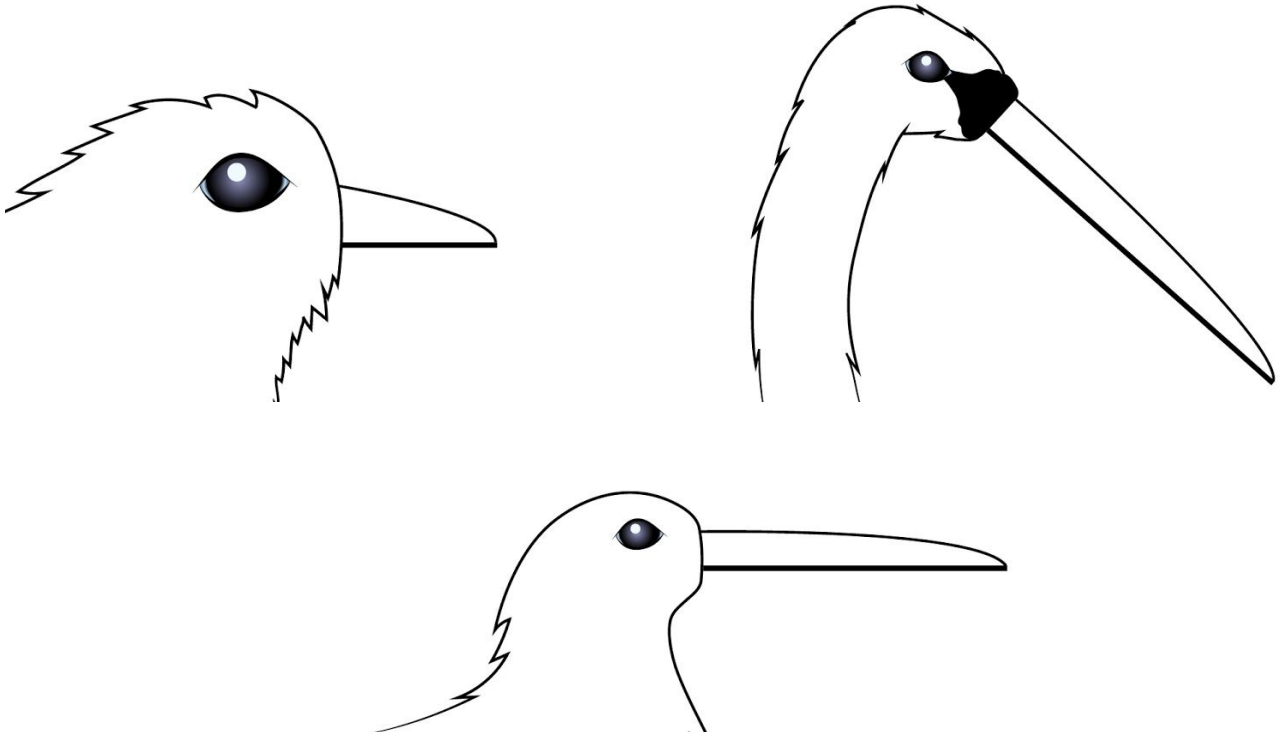

Kleur de vogel met een snavel van 5 cm.