Naam: _____

Getalbegrip 8A

Potlood

Eiland: Tellen van hoeveelheden
Doel: Tellen van ongestructureerde hoeveelheden t/m 100

Opgave 1

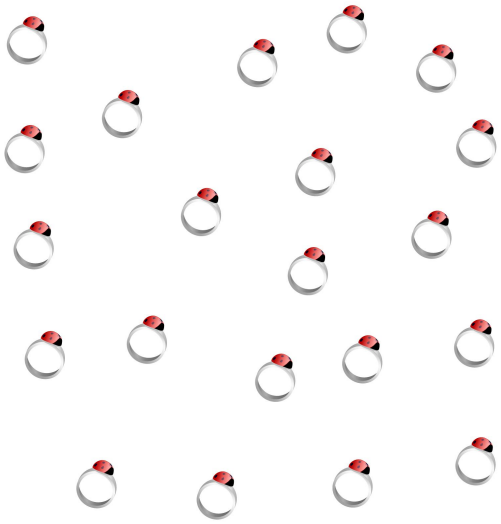

Hoeveel ringen tel je?

_____ ringen

Opgave 2

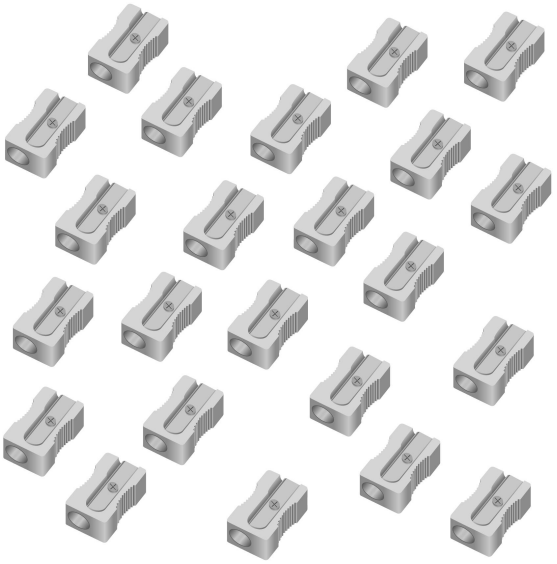

Hoeveel puntenslijpers tel je?

_____ puntenslijpers

Opgave 3

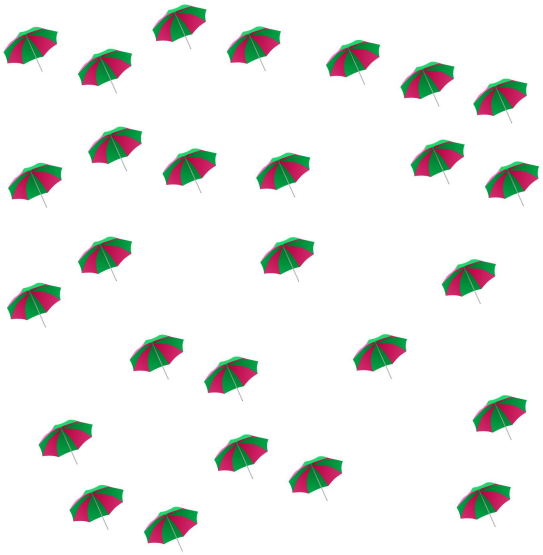

Hoeveel paraplu's tel je?

_____ paraplu's

Opgave 4

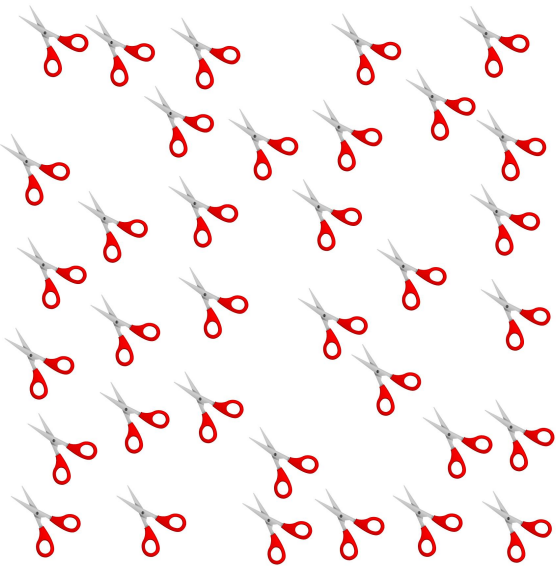

Hoeveel scharen tel je?

_____ scharen

Naam: _____

Opgave 5

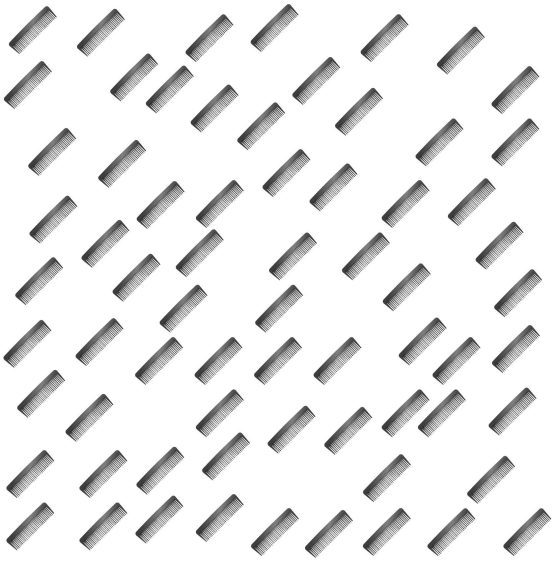

Hoeveel kammen tel je?

_____ kammen

Opgave 6

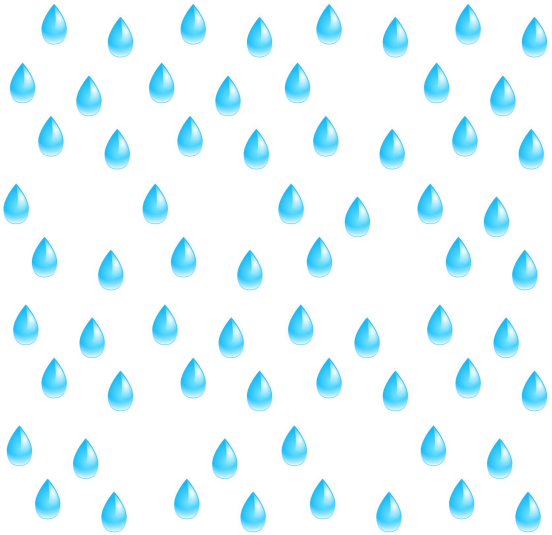

Hoeveel druppels tel je?

_____ druppels

Opgave 7

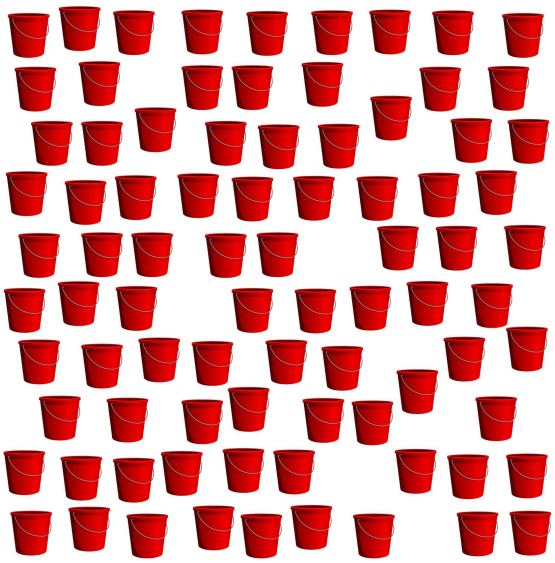

Hoeveel emmers tel je?

_____ emmers

Opgave 8

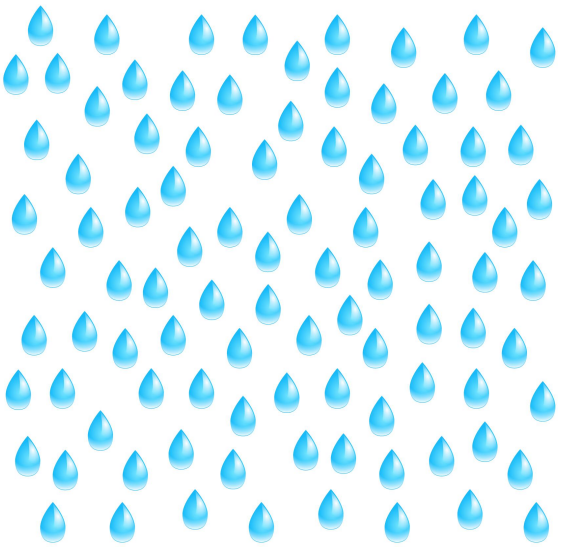

Hoeveel druppels tel je?

_____ druppels