Naam: _____

Meetkunde 19C

Eiland: Patronen
Leerdoel: Bewijzen van de vierkleurenstelling

Potlood
Kleurpotloden

Kleur het figuur in met zo min mogelijk verschillende kleuren. Zorg ervoor dat twee vlakken met dezelfde kleur elkaar niet raken.

Hoeveel kleuren heb je nodig om het figuur in te kleuren?

Opgave 1

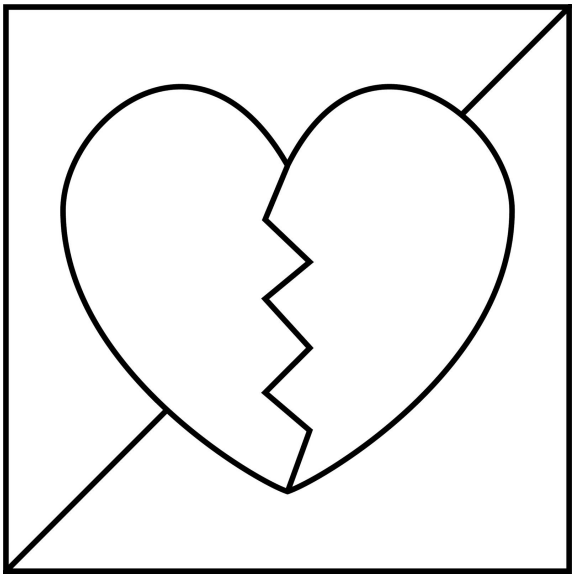

_____ kleuren

Opgave 2

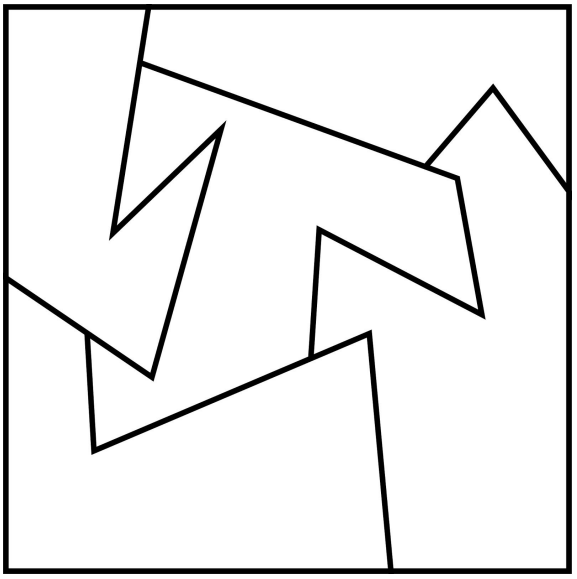

_____ kleuren

Naam: _____

Opgave 3

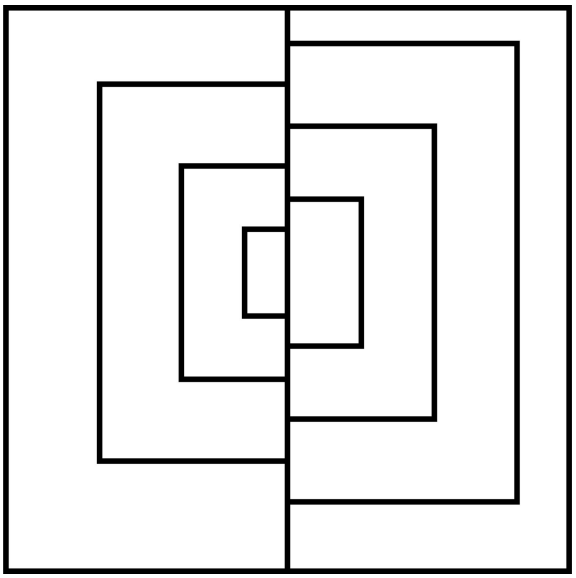

_____ kleuren

Opgave 4

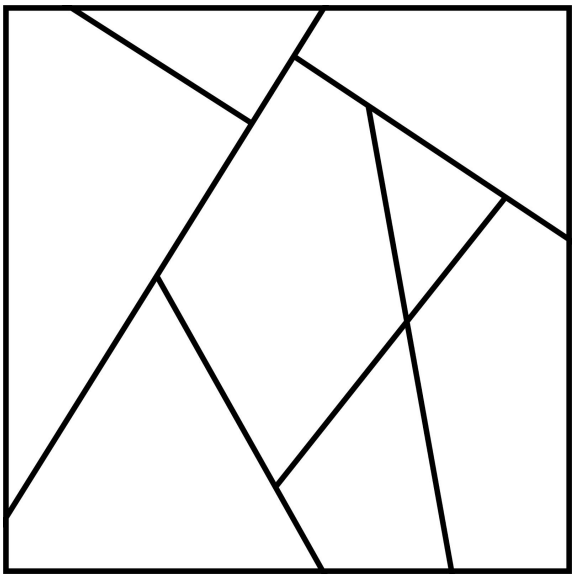

_____ kleuren

Opgave 5

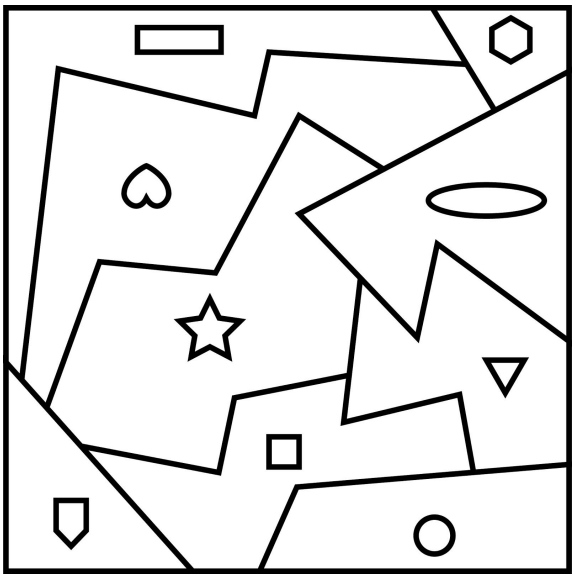

_____ kleuren

Opgave 6

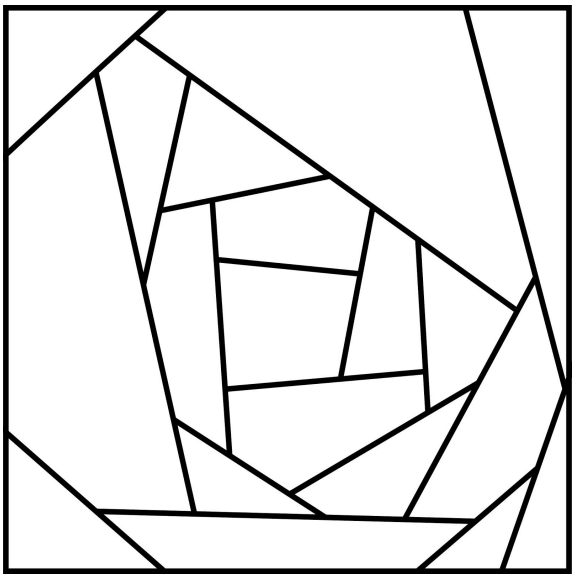

_____ kleuren